Pipeline: Ένα παράδειγμα από ….τη καθημερινή ζωή

1. Πλυντήριο
2. Στεγνωτήριο
3. Δίπλωμα
4. αποθήκευση

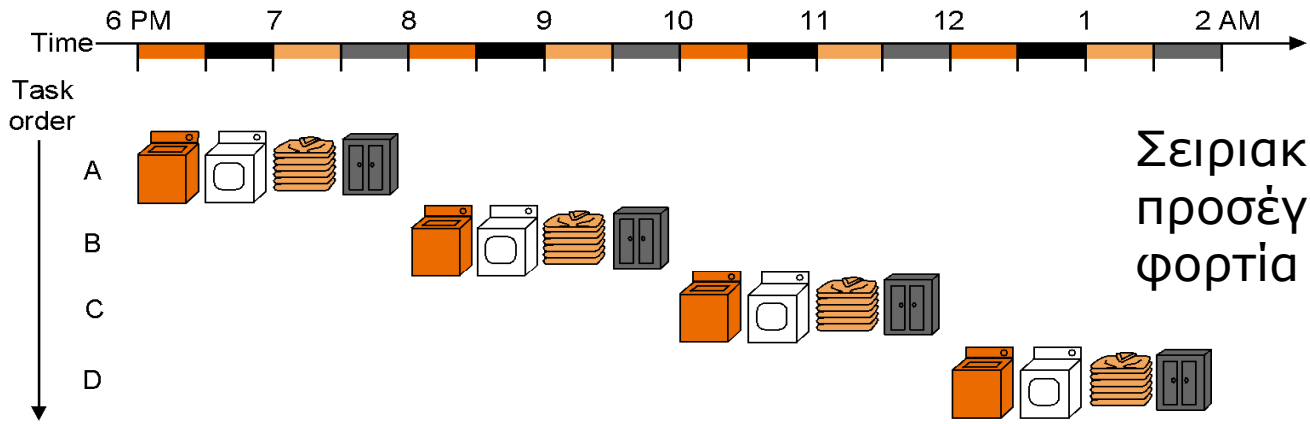

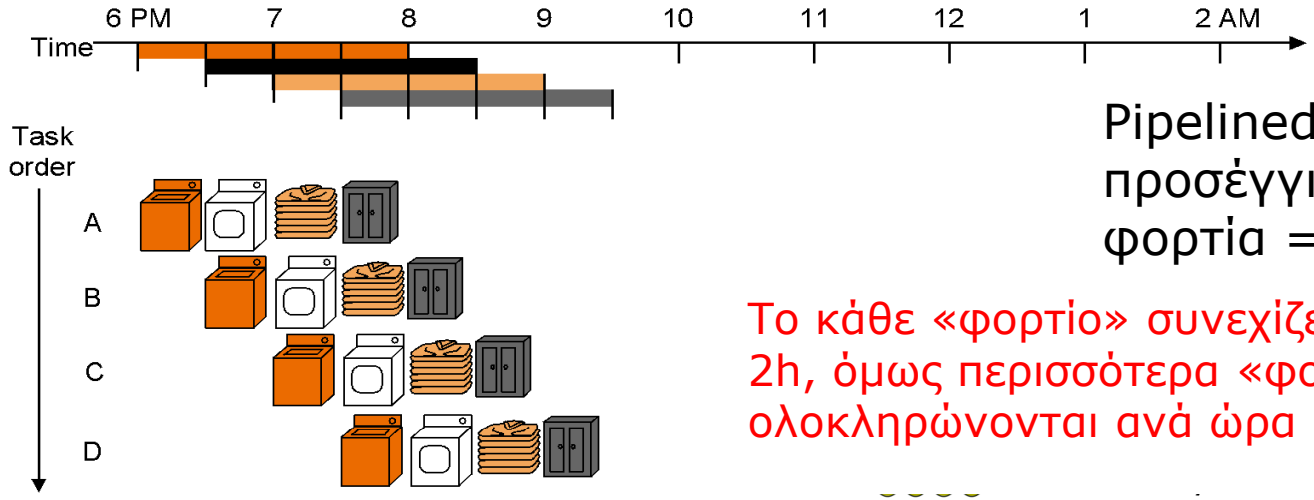

Σειριακή προσέγγιση για 4 φορτία = 8h

30 min κάθε «φάση»

Pipelined προσέγγιση για 4 φορτία = 3.5h

Το κάθε «φορτίο» συνεχίζει να θέλει 2h, όμως περισσότερα «φορτία» ολοκληρώνονται ανά ώρα

Εντολές MIPS

Πέντε στάδια :

1. Φέρε την εντολή από τη μνήμη (IF-Instruction Fetch)
2. Διάβασε τους καταχωρητές, ενώ αποκωδικοποιείς την εντολή (ID+RegisterFile Read) (στο εξής θα λέμε: ID)
3. Εκτέλεση της εντολής ή υπολογισμός διεύθυνσης (μέσω ALU) (EX-execute)
4. Προσπέλαση μνήμης (MEM)
5. Εγγραφή αποτελέσματος στο RegisterFile (WB-write back)

Single-cycle vs pipelined performance:

Single cycle: όλες οι εντολές διαρκούν ένα κύκλο ρολογιού, ίσο με το μήκος της πιο χρονοβόρου εντολής

Έστω: 2 ns για ALU, MEM ανάγνωση ή εγγραφή και 1 ns για register file ανάγνωση ή εγγραφή

Instruction class	Instruct. fetch	Register read	ALU operation	Data access	Register Write	Total Time
Load word (lw)	2ns	1ns	2ns	2ns	1ns	8ns
Store word (sw)	2ns	1ns	2ns	2ns		7ns
R-Type (add,sub,and, or, slt)	2ns	1ns	2ns		1ns	6ns
Branch(beq)	2ns	1ns	2ns			5ns

Έστω οι παρακάτω εντολές lw:

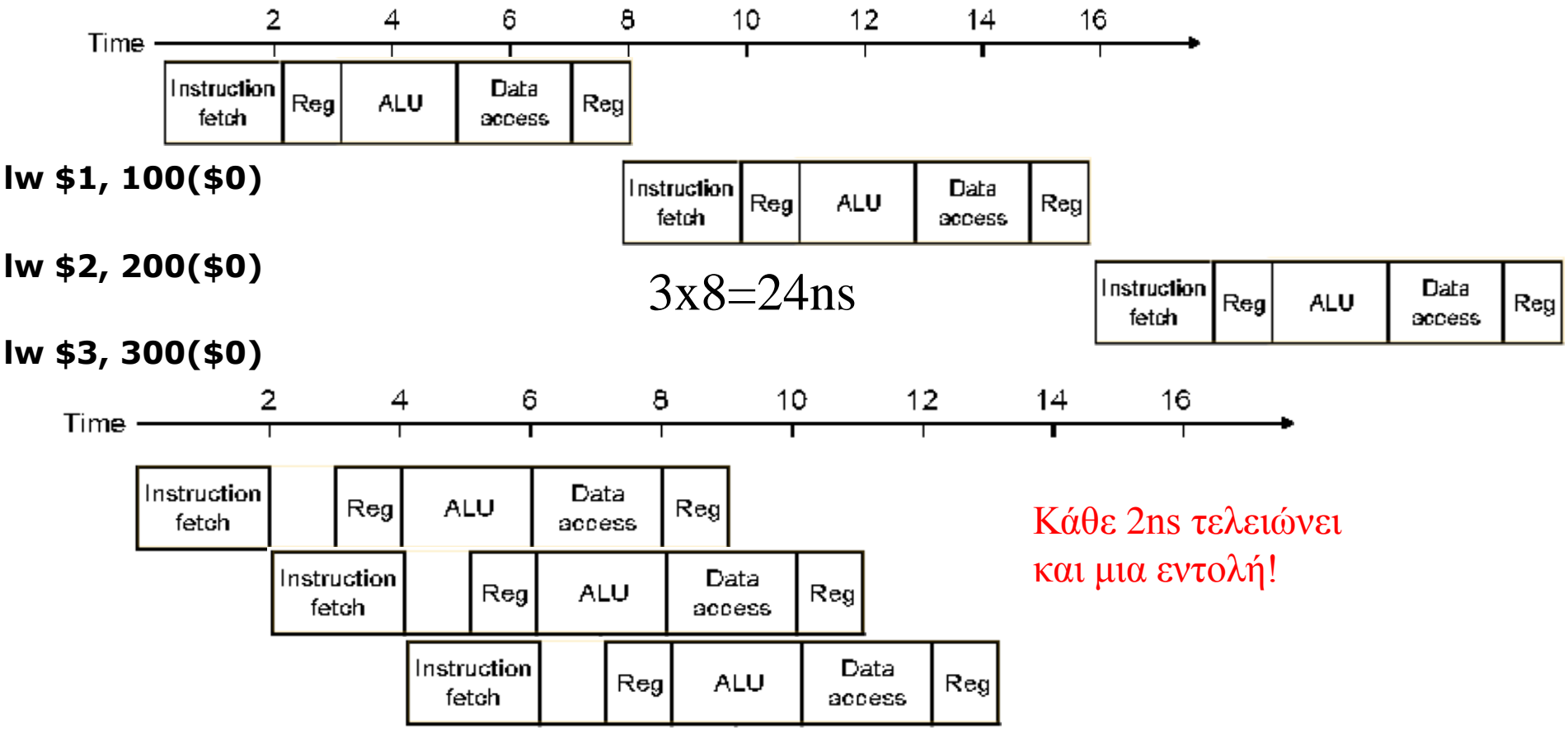

Κάθε 2ns τελειώνει και μια εντολή!

Εδώ οι βαθμίδες δεν είναι απόλυτα ίσες. Στην ιδανική περίπτωση:

$time_{pipelined} = time_{non\_pipelined} /$ number of pipe stages

Στη single cycle υλοποίηση, η εντολή διαρκεί ένα κύκλο ίσο με την πιο χρονοβόρα (εδω: 8 ns)

Στη pipeline υλοποίηση, το ρολόι κάθε φάσης (στάδιο-pipeline stage) διαρκεί (2 ns), ακόμα και αν υπάρχουν στάδια του 1ns

Στο προηγούμενο παράδειγμα 14 ns για pipeline, 24ns για single cycle, άρα 1,71 επιτάχυνση.

Άν είχαμε 1000 εντολές ακόμα: pipeline 1000x2ns + 14 ns = 2014 ns

Single cycle 1000x8ns + 24 ns = 8024 ns

Άρα επιτάχυνση: 8024/2014=3,98 ~4 (8ns/2ns ratio μεταξύ εντολών)

Στάδια διόδου δεδομένων ενός κύκλου (single cycle datapath):

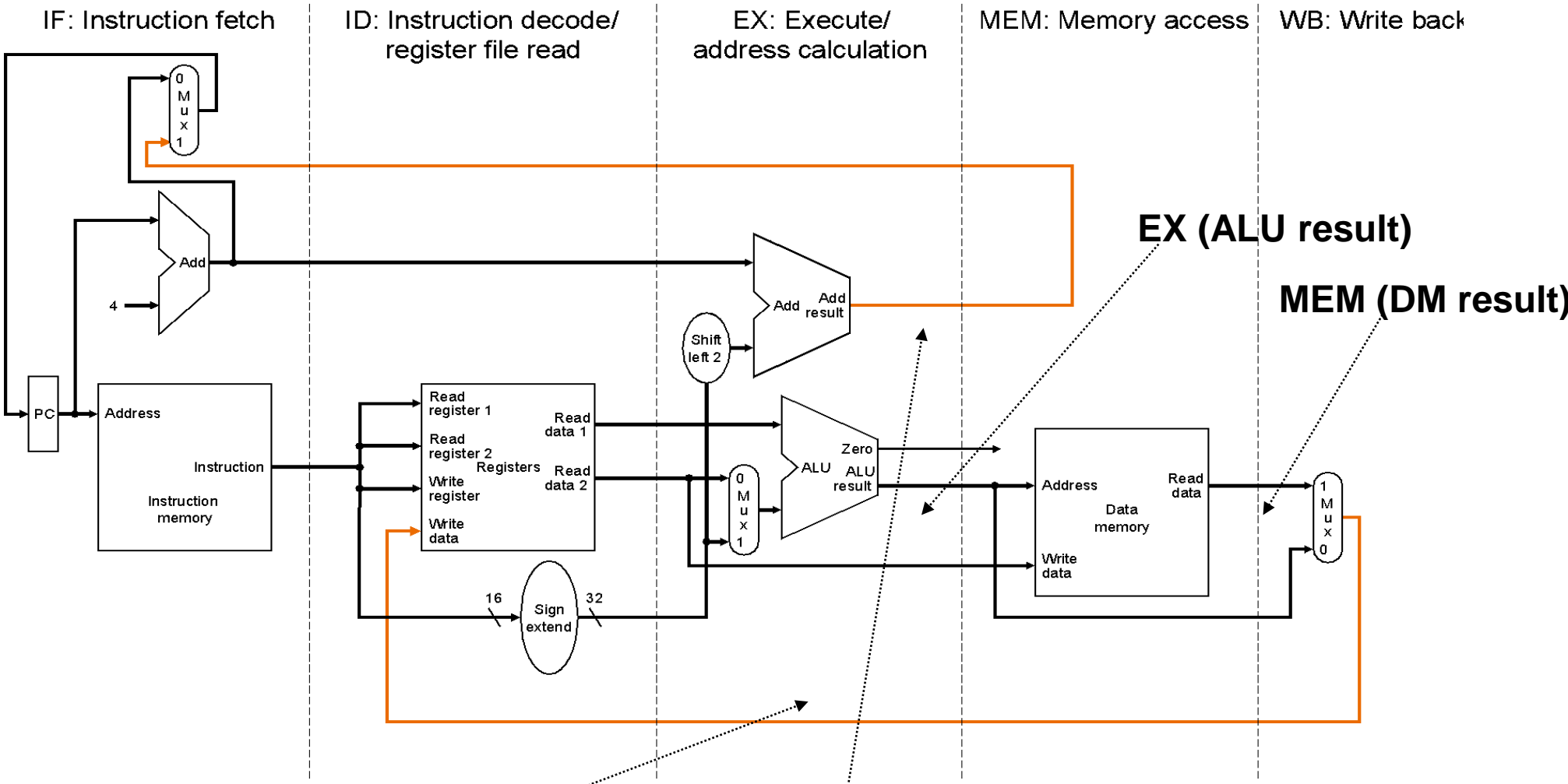

Ροή εκτέλεσης εντολών-δεδομένων: από αριστερά προς τα δεξιά

Εξαίρεση? Write-back και επιλογή νέου PC κίνδυνος ελέγχου (control hazard)

κίνδυνος δεδομένων (data hazard)

Εκτέλεση αγωγού (pipelined execution)

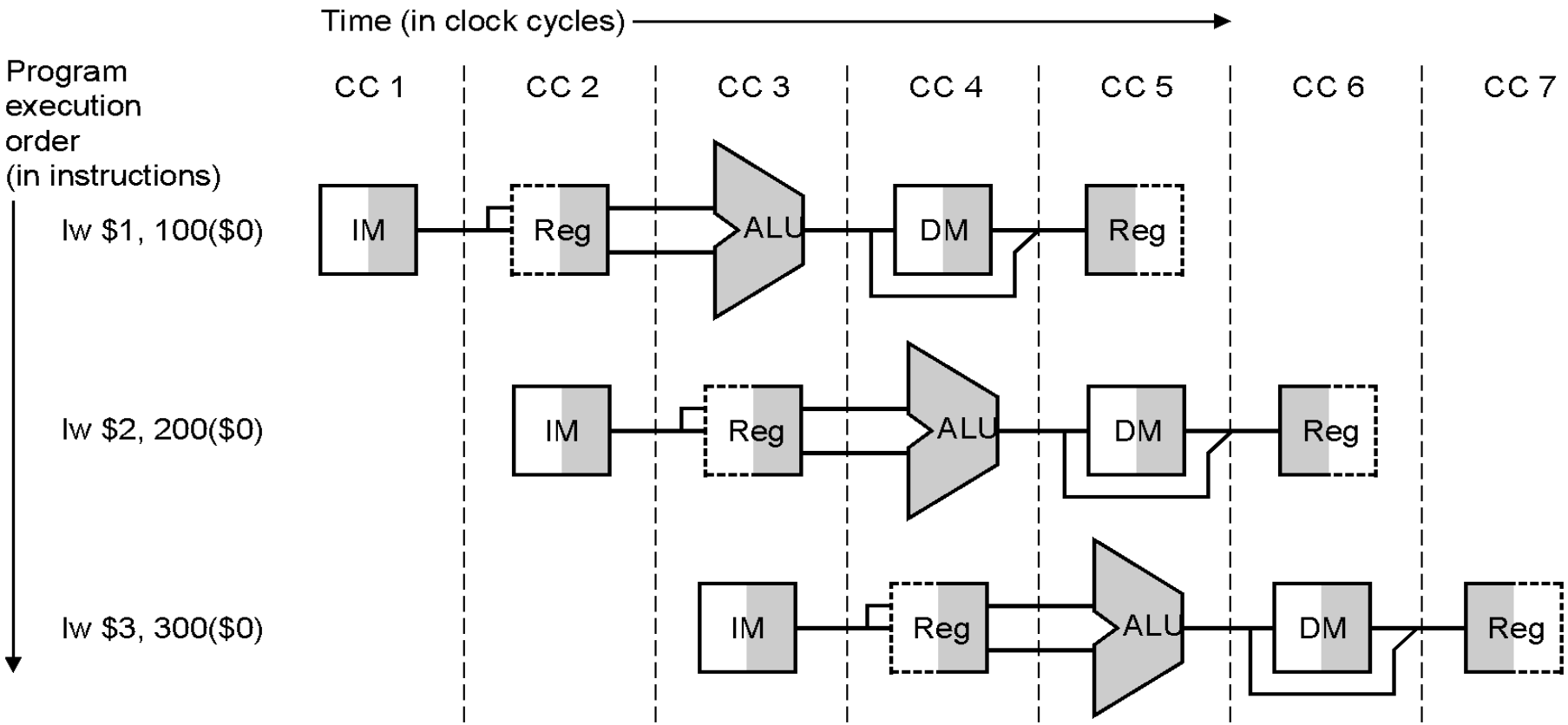

Τι θα γίνει αν χρησιμοποιούμε την ίδια λειτουργική μονάδα (Functional Unit), π.χ. IM, RegFile, ALU, DM σε διαφορετικούς κύκλους για διαφορετικές εντολές?

Μόνο για RegFile:

Μπορούμε να διαβάσουμε και να γράψουμε το RegFile στον ίδιο κύκλο: (θα μας βοηθήσει σε αποφυγή κινδύνων» hazards)

Στο πρώτο μισό του κύκλου γράφουμε (σκιασμένο αριστερά)

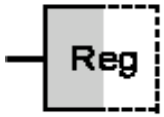

και στο δεύτερο μισό διαβάζουμε (σκιασμένο δεξιά)

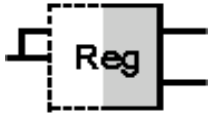

κύκλος: γράφουμε-διαβάζουμε

Γενικά για Functional Units:

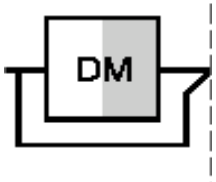

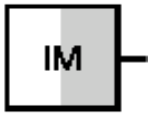

Όταν ένα functional unit ή ένας pipeline register είναι σκιασμένο σημαίνει ότι χρησιμοποιείται για ανάγνωση (σκιασμένο δεξιά) ή εγγραφή (σκιασμένο αριστερά)

Στην υλοποίηση του multicycle datapath, είχαμε την ίδια μονάδα να χρησιμοποιείται από την ίδια εντολή σε διαφορετικούς κύκλους, π.χ. ALU ή MEM

Στην pipelined υλοποίηση του datapath, έχουμε την ίδια μονάδα να χρησιμοποιείται από διαφορετικές (διαδοχικές) εντολές σε διαφορετικούς (διαδοχικούς) κύκλους

Πώς διασφαλίζεται ορθότητα εκτέλεσης κάθε εντολής;

Καταχωρητές *κατάλληλου;;;* μεγέθους ανάμεσα σε διαδοχικά στάδια (pipeline stages)

Pipelined εκδοχή του single cycle datapath

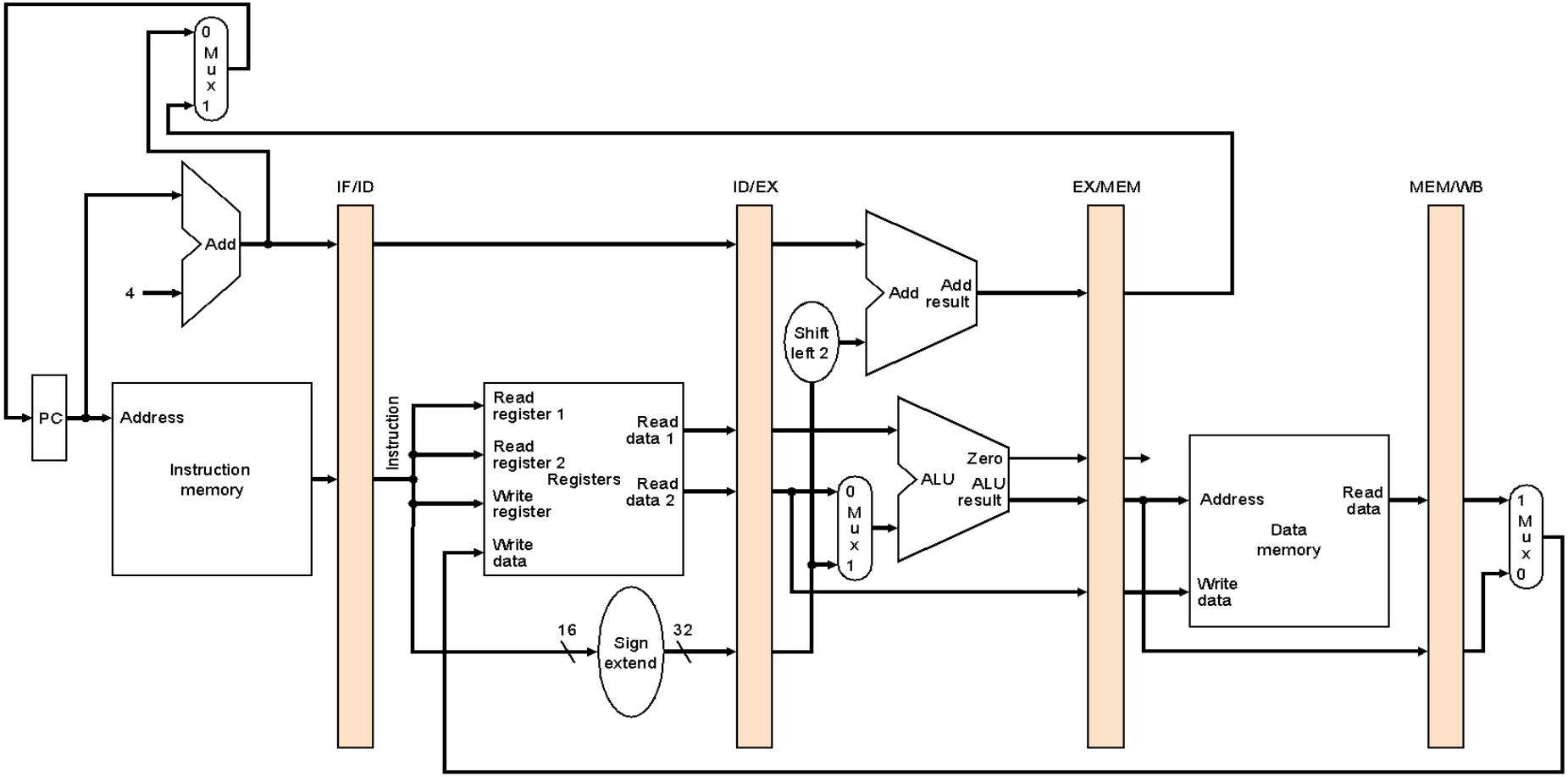

(προσθέσαμε τους καταχωρητές-pipeline registers ανάμεσα σε διαδοχικά στάδια)

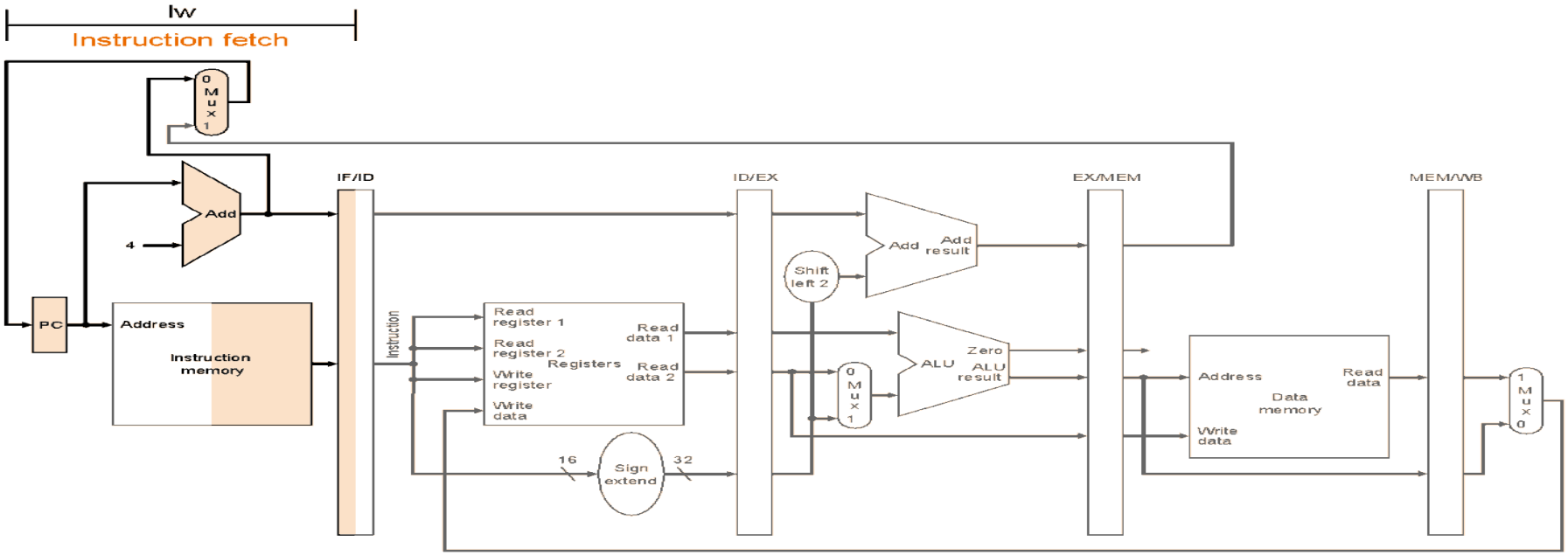

I-Type:

Read_Register_1 Read_Register_2

op	rs	rt	address_offset
6 bits	*5 bits*	*5 bits*	*16 bits*

```
lw $rt, address_offset($rs)
```

R-Type:
(register type)

op	rs	rt	rd	shamt	funct
6 bits	*5bits*	*5bits*	*5bits*	*5bits*	*6bits*

```
add $rd, $rs, $rt
```

Write_Register

`Op`: opcode

`rs,rt`: register source operands

`Rd`: register destination operand

`Shamt`: shift amount

`Funct`: op specific (function code)

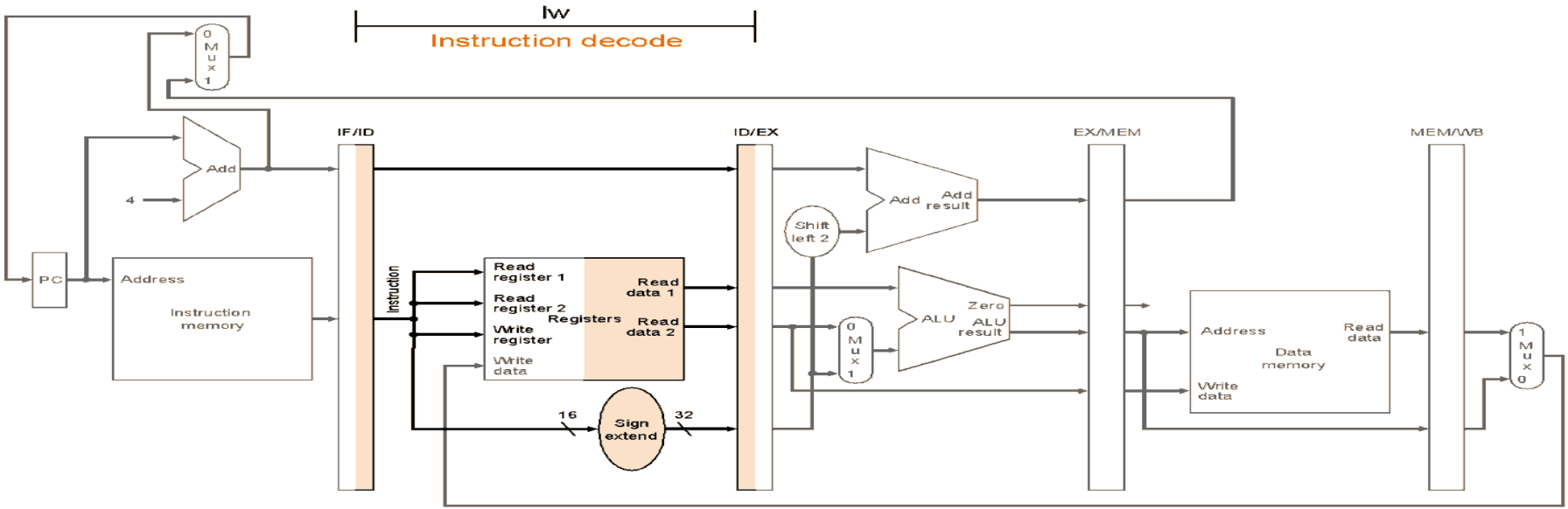

lw
Instruction fetch
0
M
u
x
1
Add
4
PC
Address
Instruction
memory
IF/ID
Instruction
Read
register 1
Read
register 2
Registers
Write
register
Write
data
Read
data 1
Read
data 2
16
Sign
extend
32
ID/EX
Add
Add
result
Shift
left 2
0
M
u
x
1
ALU
Zero
ALU
result
EX/MEM
Address
Read
data
Data
memory
Write
data
MEM/WB
1
M
u
x
0

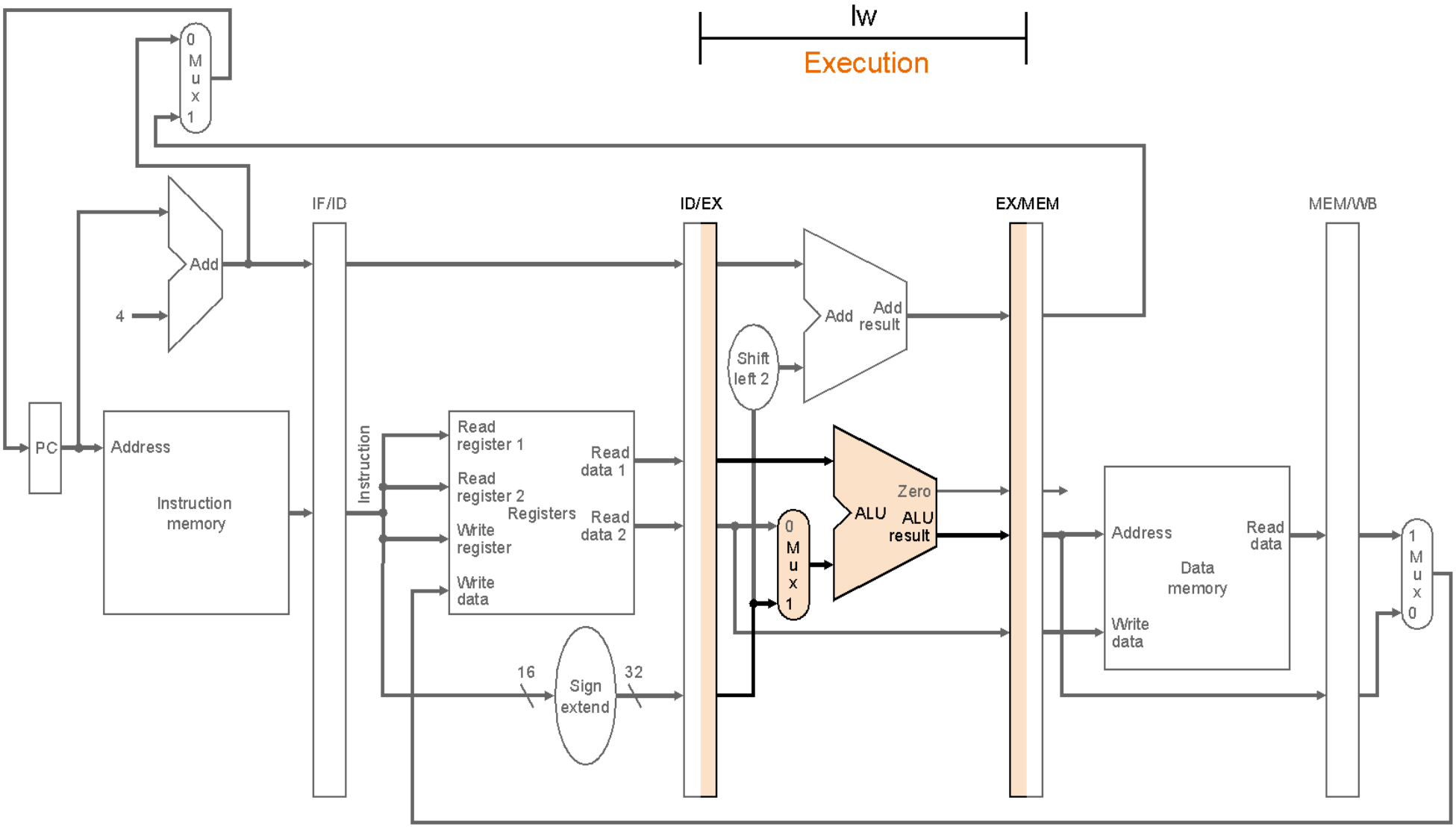

lw
Instruction decode
0
M
u
x
1
Add
4
PC
Address
Instruction
memory
IF/ID
Instruction
Read
register 1
Read
register 2
Registers
Write
register
Write
data
Read
data 1
Read
data 2
16
Sign
extend
32
ID/EX
Add
Add
result
Shift
left 2
0
M
u
x
1
ALU
Zero
ALU
result
EX/MEM
Address
Read
data
Data
memory
Write
data
MEM/WB
1
M
u
x
0

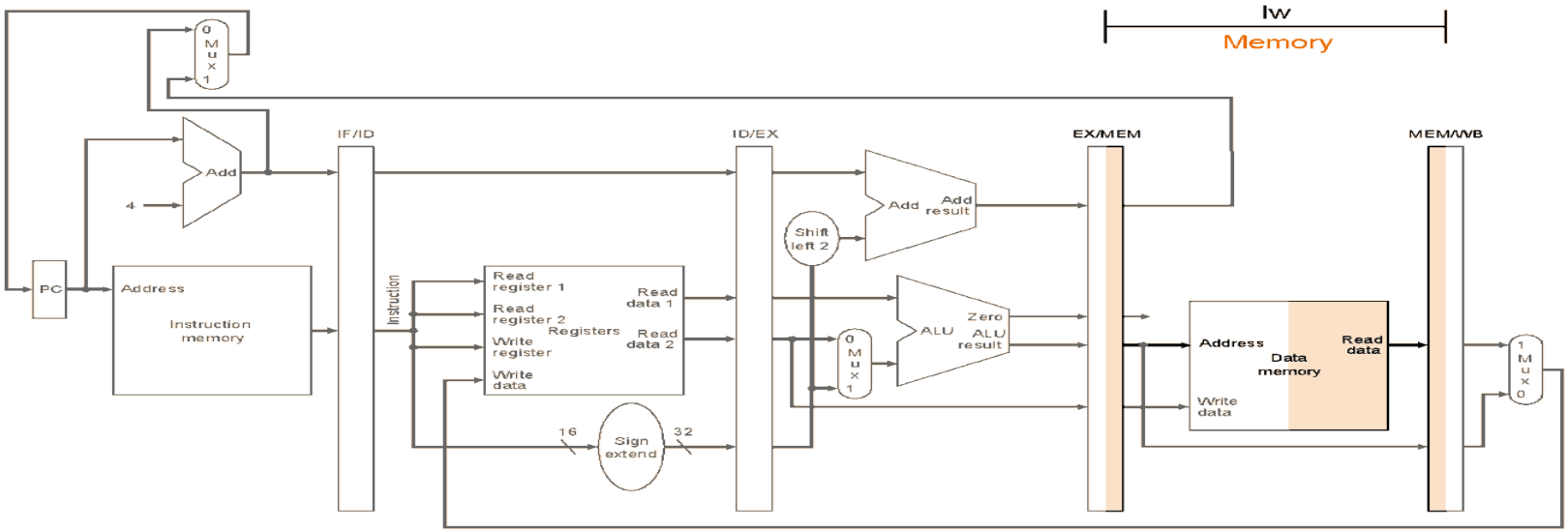

lw
Execution
IF/ID
ID/EX
EX/MEM
MEM/WB
0
M
u
x
1
Add
4
PC
Address
Instruction
memory
Instruction
Read
register 1
Read
register 2
Registers
Write
register
Write
data
Read
data 1
Read
data 2
16
Sign
extend
32
Shift
left 2
Add
Add
result
0
M
u
x
1
ALU
Zero
ALU
result
Address
Data
memory
Write
data
Read
data
1
M
u
x
0

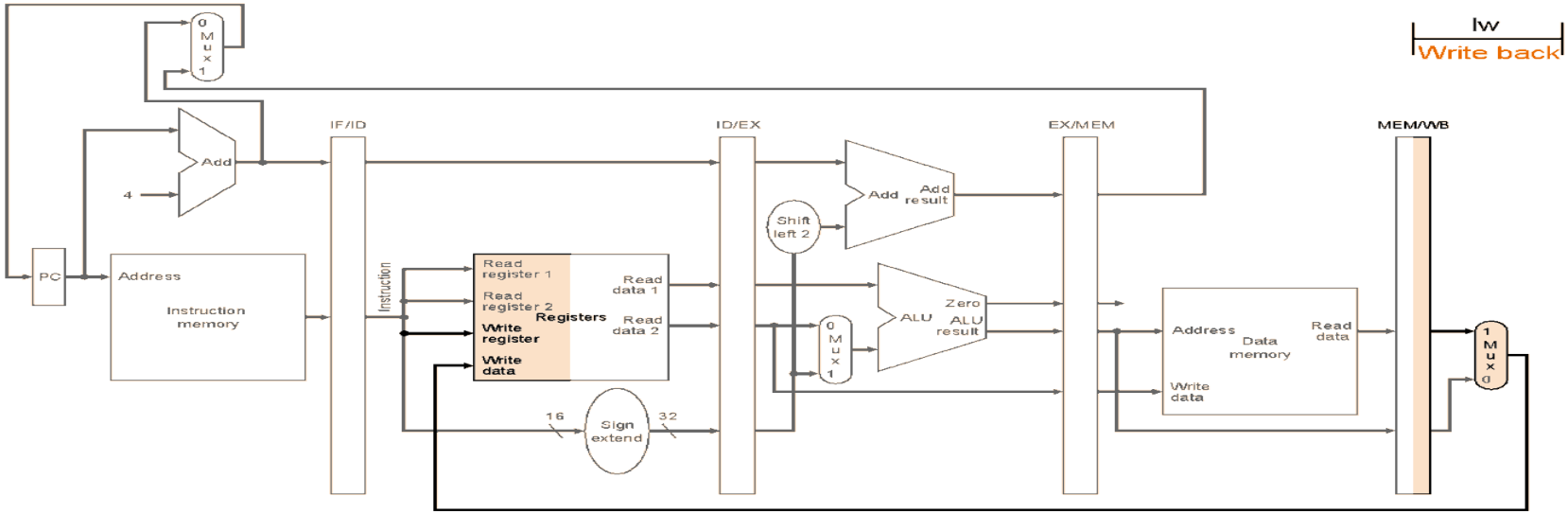

lw
Memory
IF/ID
ID/EX
EX/MEM
MEM/WB
Add
4
PC
Address
Instruction memory
Instruction
Read register 1
Read register 2
Registers
Write register
Write data
Read data 1
Read data 2
16
Sign extend
32
Shift left 2
Add
Add result
ALU
Zero
ALU result
Address
Data memory
Read data
Write data
M u x
0
1

lw
Write back
IF/ID
ID/EX
EX/MEM
MEM/WB
Add
4
PC
Address
Instruction memory
Instruction
Read register 1
Read register 2
Registers
Write register
Write data
Read data 1
Read data 2
16
Sign extend

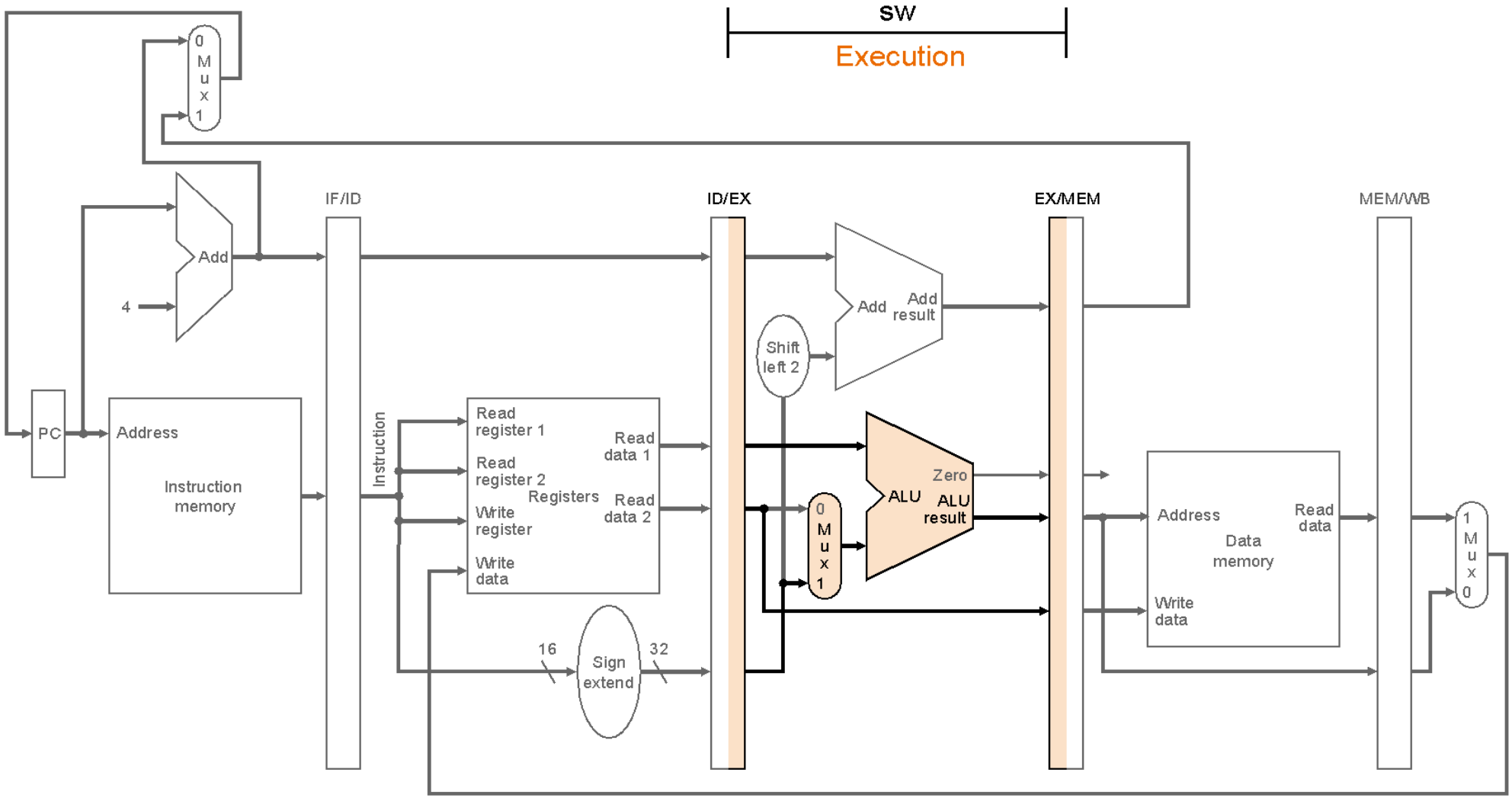

32
Shift left 2
Add
Add result
ALU
Zero
ALU result
Address
Data memory
Read data
Write data
M u x
0
1

SW
Execution
0
M
u
x
1
Add
4
PC
Address
Instruction
memory
IF/ID
Instruction
Read
register 1
Read
register 2
Registers
Write
register
Write
data
Read
data 1
Read
data 2
16
Sign
extend
32
ID/EX
Shift
left 2
Add
Add
result
0
M
u
x
1
ALU
Zero
ALU
result
EX/MEM
Address
Data
memory
Read
data
Write
data
MEM/WB
1
M
u
x
0

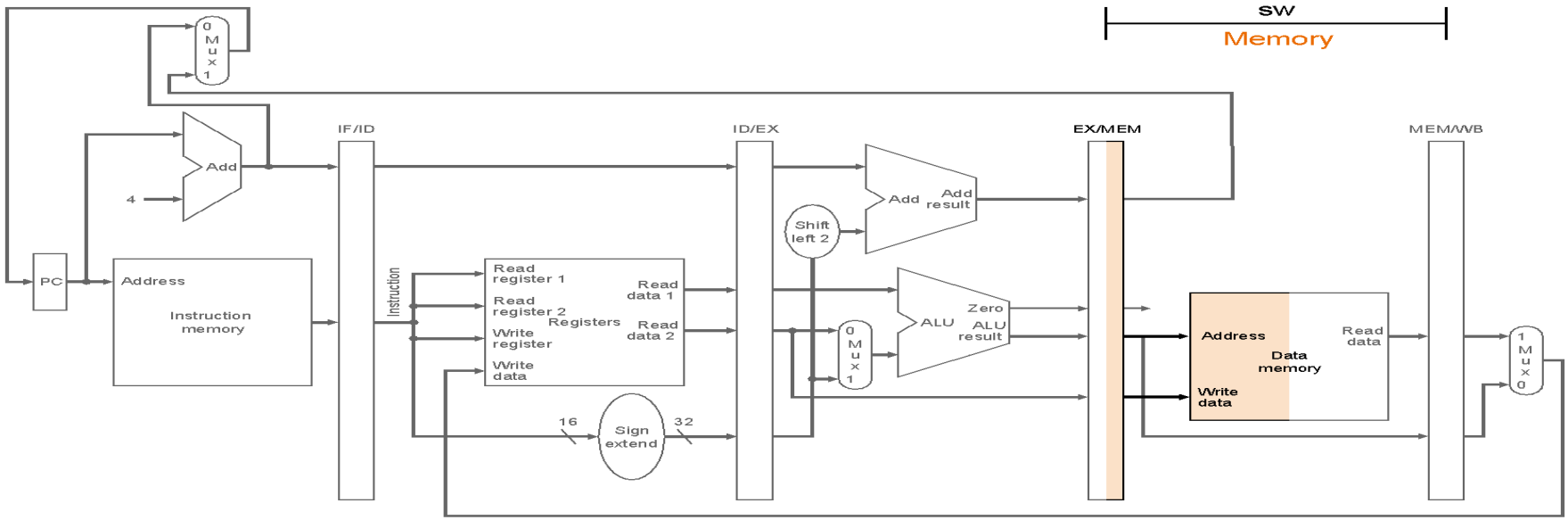
sw
Memory
IF/ID
ID/EX
EX/MEM
MEM/WB
Add
4
PC
Address
Instruction memory
Instruction
Read register 1
Read register 2
Registers
Write register
Write data
Read data 1
Read data 2
16
Sign extend
32
Shift left 2
Add
Add result
ALU
Zero
ALU result
Address
Data memory
Write data
Read data
M u x
0
1

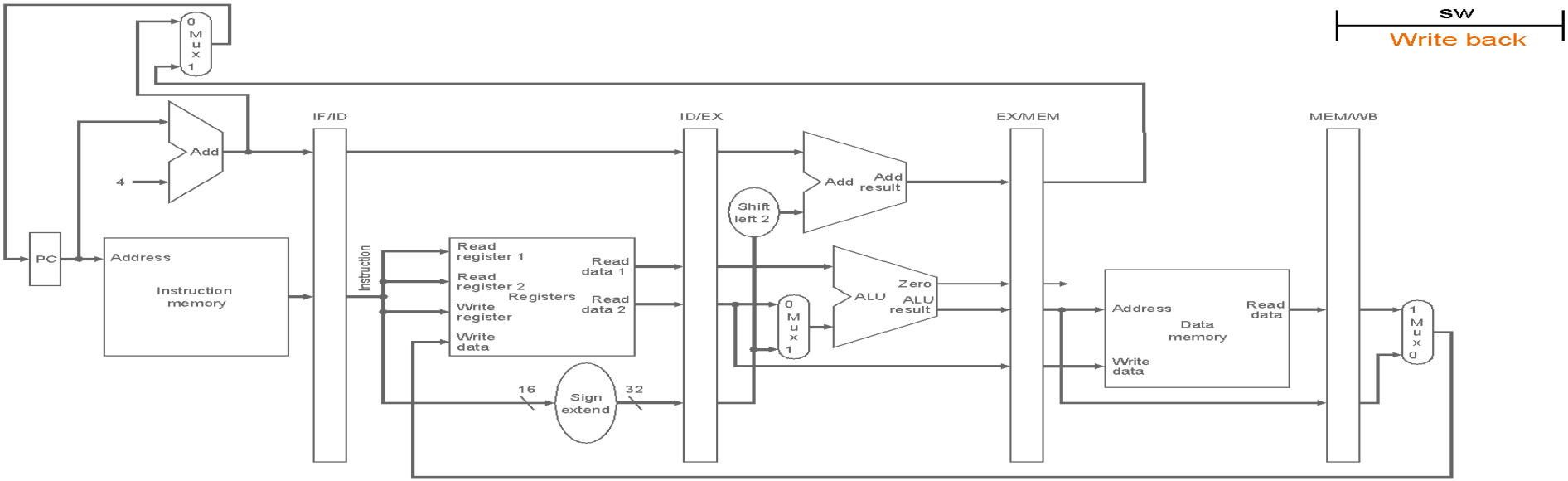
sw
Write back
IF/ID
ID/EX
EX/MEM
MEM/WB
Add
4
PC
Address
Instruction memory
Instruction
Read register 1
Read register 2
Registers
Write register
Write data
Read data 1
Read data 2
16
Sign extend
32
Shift left 2
Add
Add result
ALU
Zero
ALU result
Address
Data memory
Write data
Read data
M u x
0
1

Το διορθωμένο pipeline για την lw:

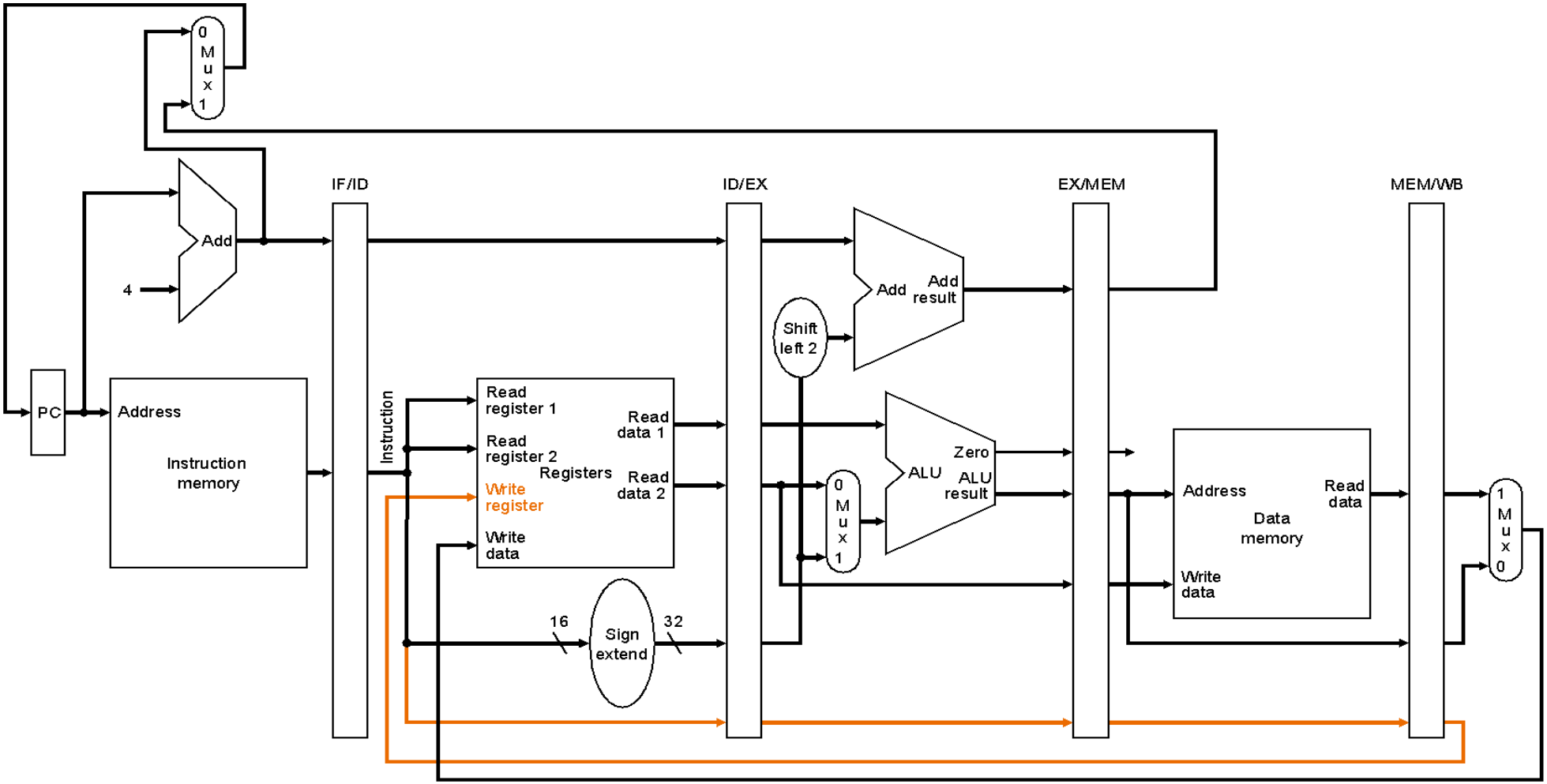

Ο αριθμός του write register έρχεται και αυτός μέσα από το pipeline τη σωστή στιγμή

Τα τμήματα του datapath που χρησιμοποιήθηκαν κατά την εκτέλεση της lw:

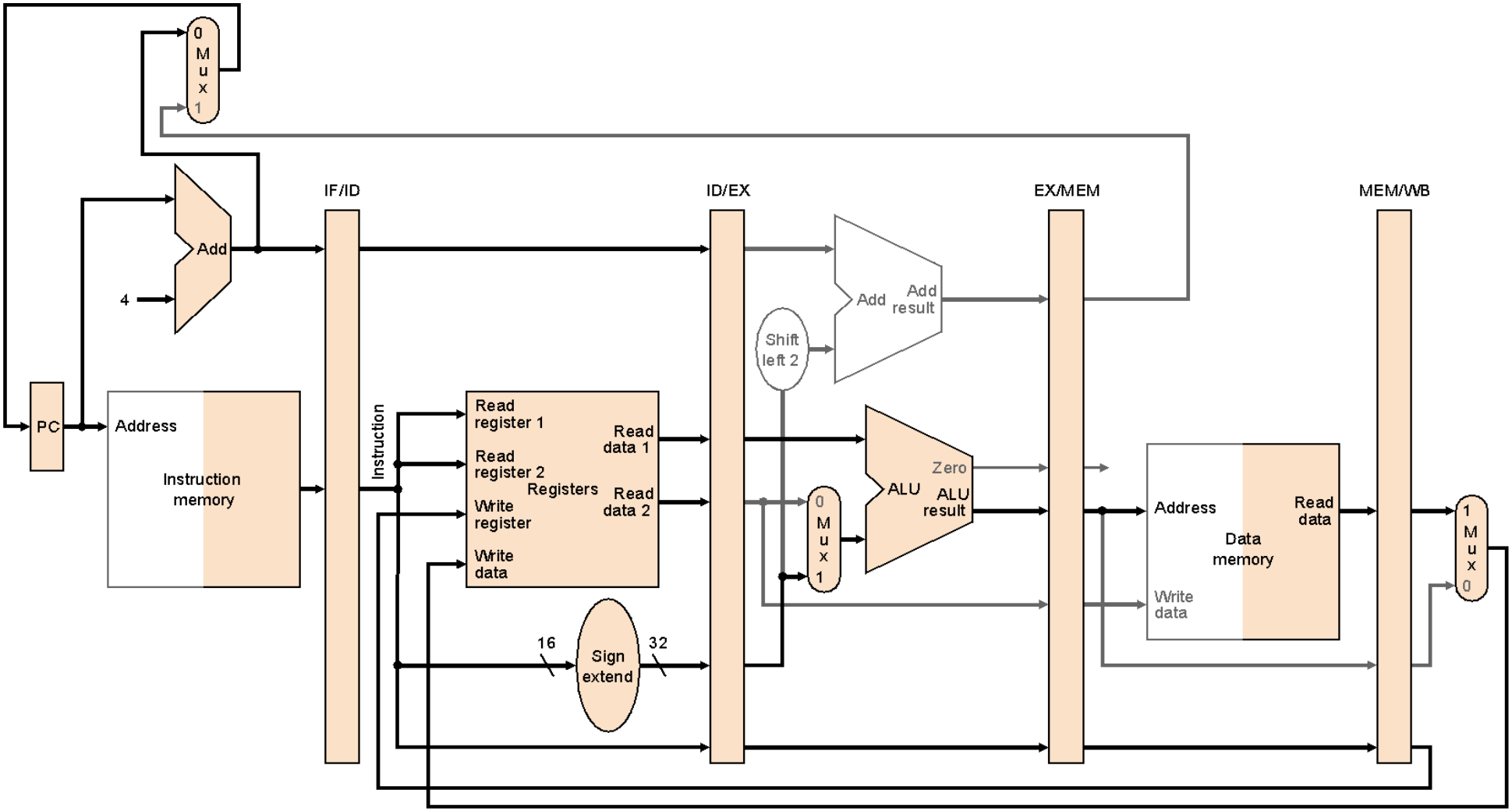

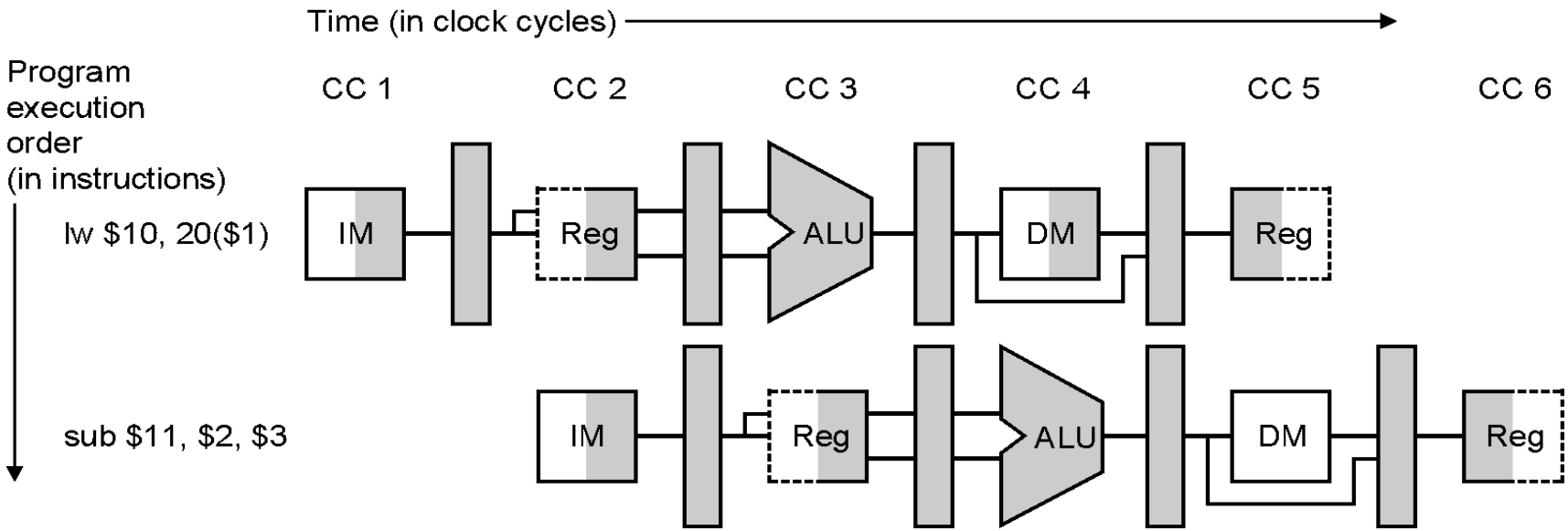

Time (in clock cycles)

Program execution order (in instructions)

	CC 1	CC 2	CC 3	CC 4	CC 5	CC 6
lw $10, $20($1)	Instruction fetch	Instruction decode	Execution	Data access	Write back	
sub $11, $2, $3		Instruction fetch	Instruction decode	Execution	Data access	Write back

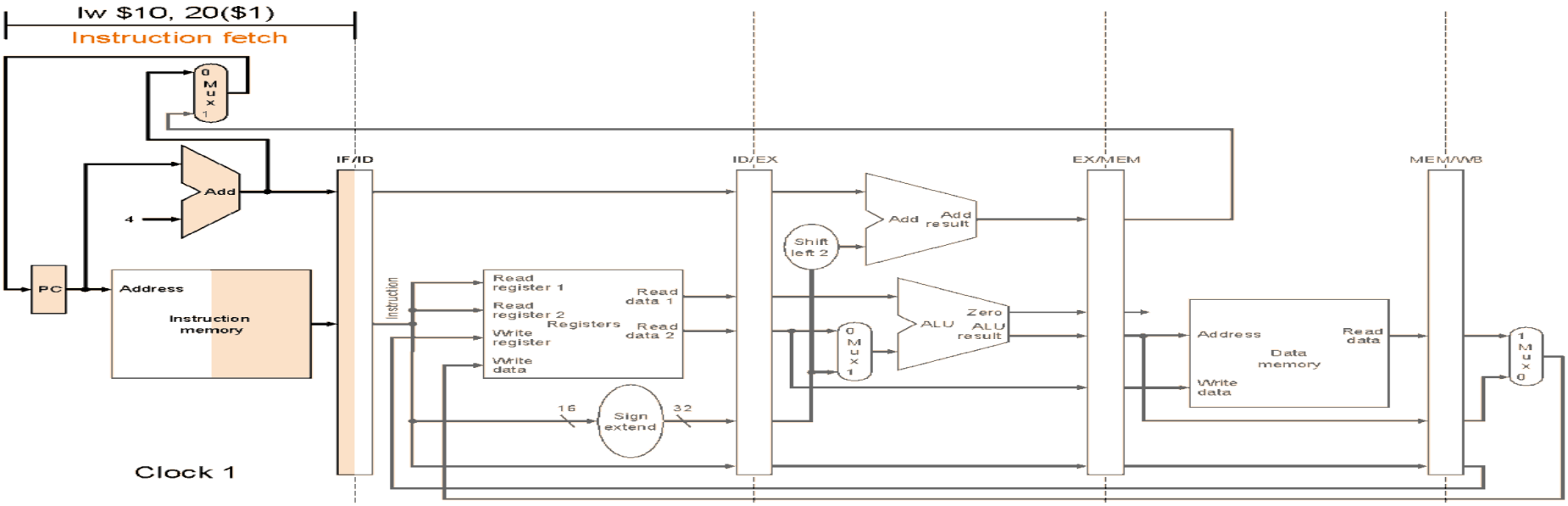
lw $10, 20($1)
Instruction fetch
IF/ID
ID/EX
EX/MEM
MEM/WB
Add
4
PC
Address
Instruction memory
Instruction
Read register 1
Read register 2
Registers
Write register
Write data
Read data 1
Read data 2

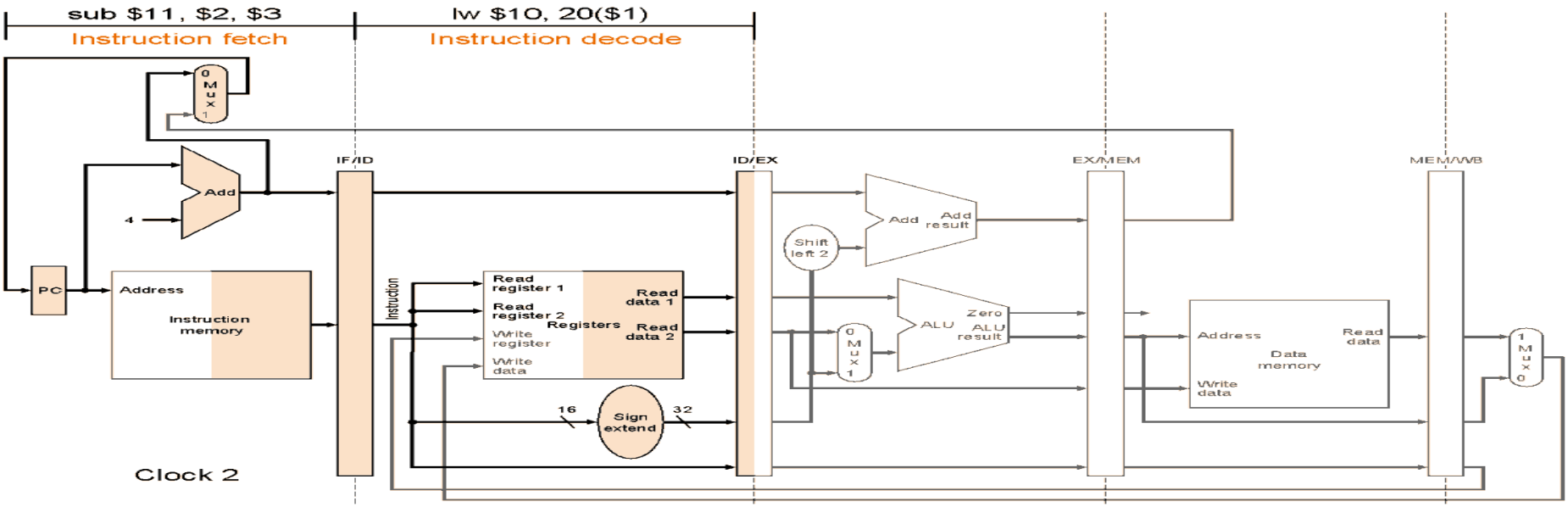

16
Sign extend
32
Shift left 2
Add
Add result
ALU
Zero
ALU result
Address
Data memory
Read data
Write data
Clock 1

sub $11, $2, $3
Instruction fetch
lw $10, 20($1)
Instruction decode
IF/ID
ID/EX
EX/MEM
MEM/WB
Add
4
PC
Address
Instruction memory
Instruction
Read register 1
Read register 2
Registers
Write register
Write data
Read data 1
Read data 2

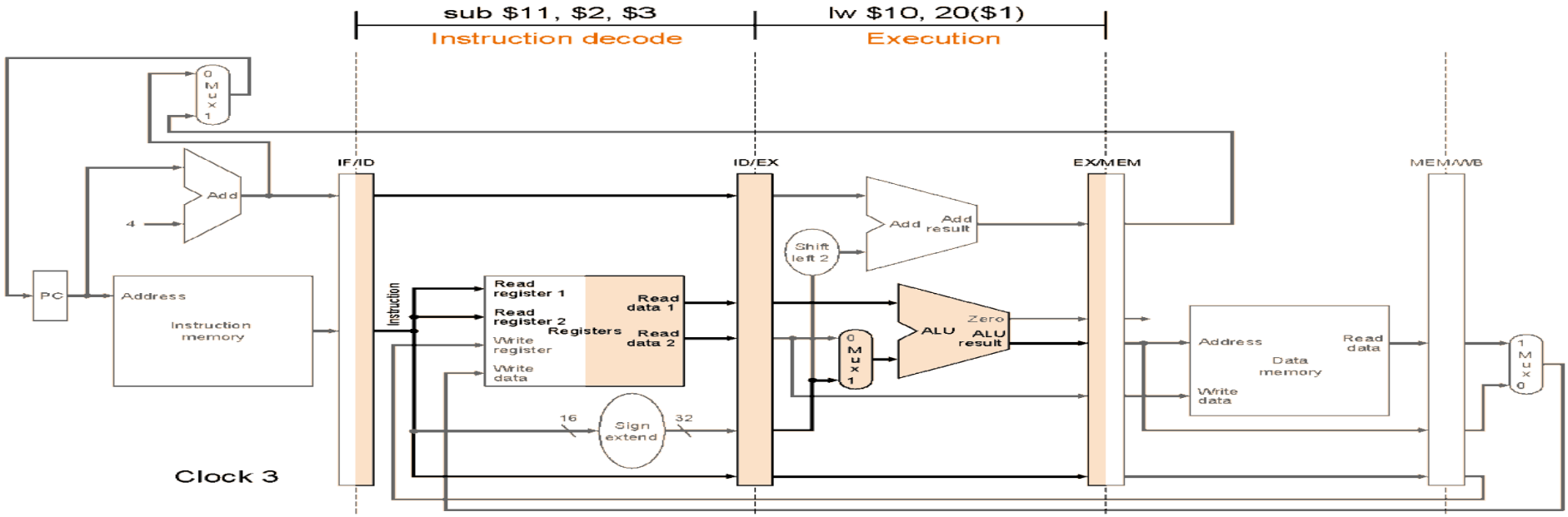

16
Sign extend
32
Shift left 2
Add
Add result
ALU
Zero
ALU result
Address
Data memory
Read data
Write data
Clock 2

sub $11, $2, $3
Instruction decode
lw $10, 20($1)
Execution
IF/ID
ID/EX
EX/MEM
MEM/WB
M u x
1
Add
4
PC
Address
Instruction memory
Instruction
Read register 1
Read register 2
Registers
Write register
Write data
Read data 1
Read data 2

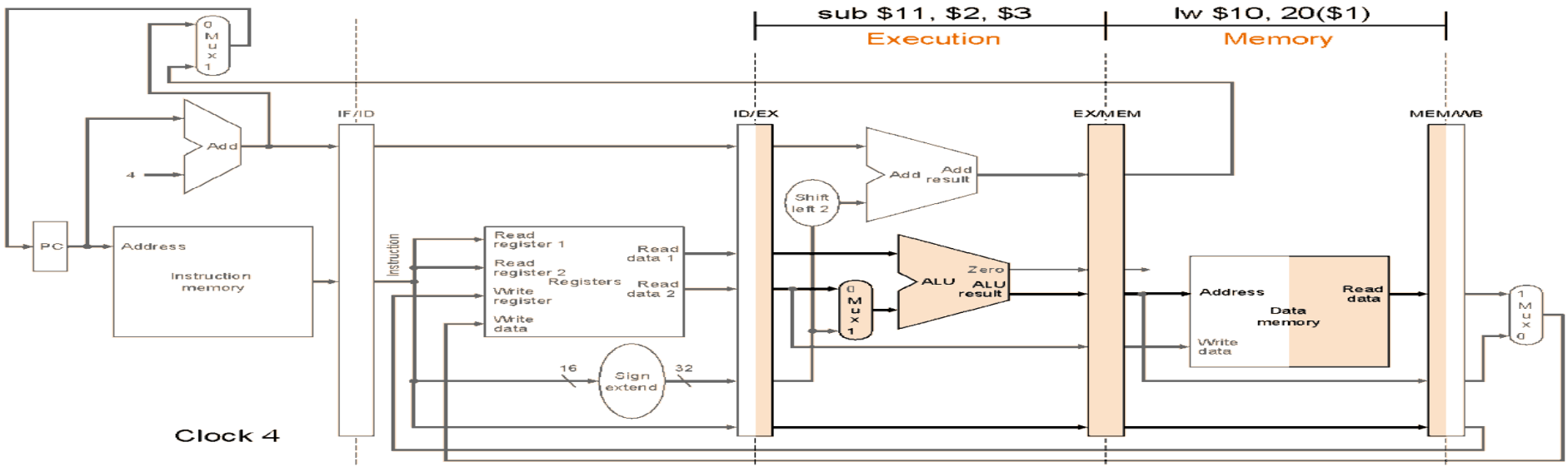

16
Sign extend
32
Shift left 2
Add
Add result
ALU
Zero
ALU result
Address
Data memory
Read data
Write data
Clock 3

sub $11, $2, $3
Execution
lw $10, 20($1)
Memory
IF/ID
ID/EX
EX/MEM
MEM/WB
M u x
1
Add
4
PC
Address
Instruction memory
Instruction
Read register 1
Read register 2
Registers
Write register
Write data
Read data 1
Read data 2

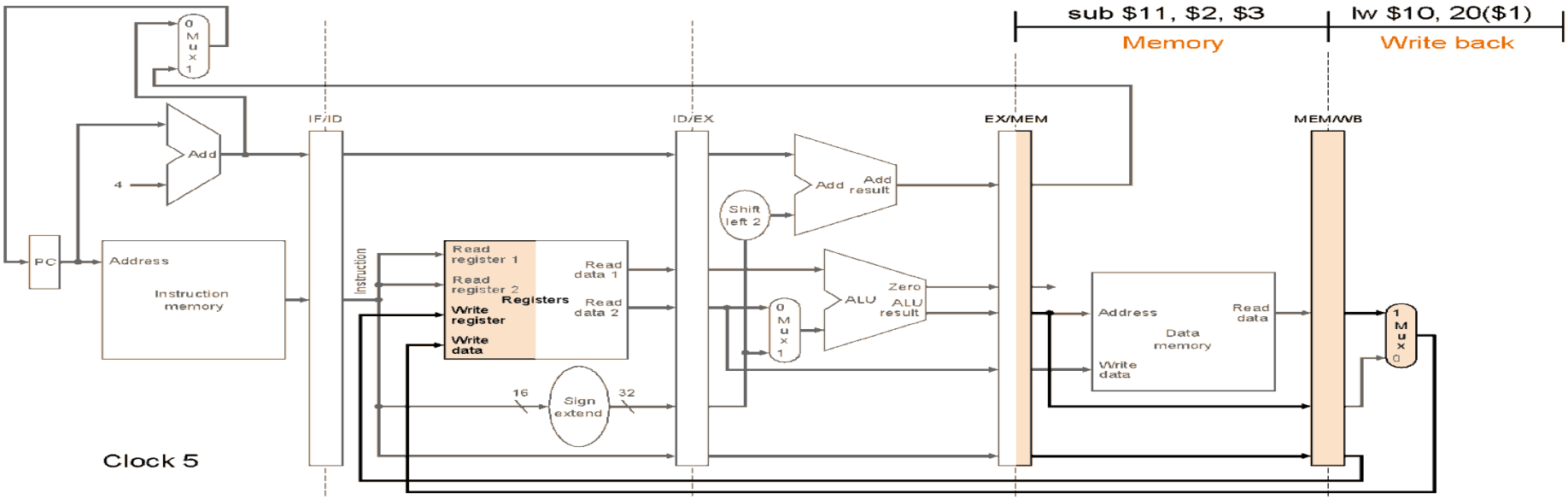

16
Sign extend
32
Shift left 2
Add
Add result
ALU
Zero
ALU result
Address
Data memory
Read data
Write data
Clock 4

sub $11, $2, $3
Memory
lw $10, 20($1)
Write back
IF/ID
ID/EX
EX/MEM
MEM/WB
Add
4
PC
Address
Instruction memory
Instruction
Read register 1
Read register 2
Registers
Write register
Write data
Read data 1
Read data 2

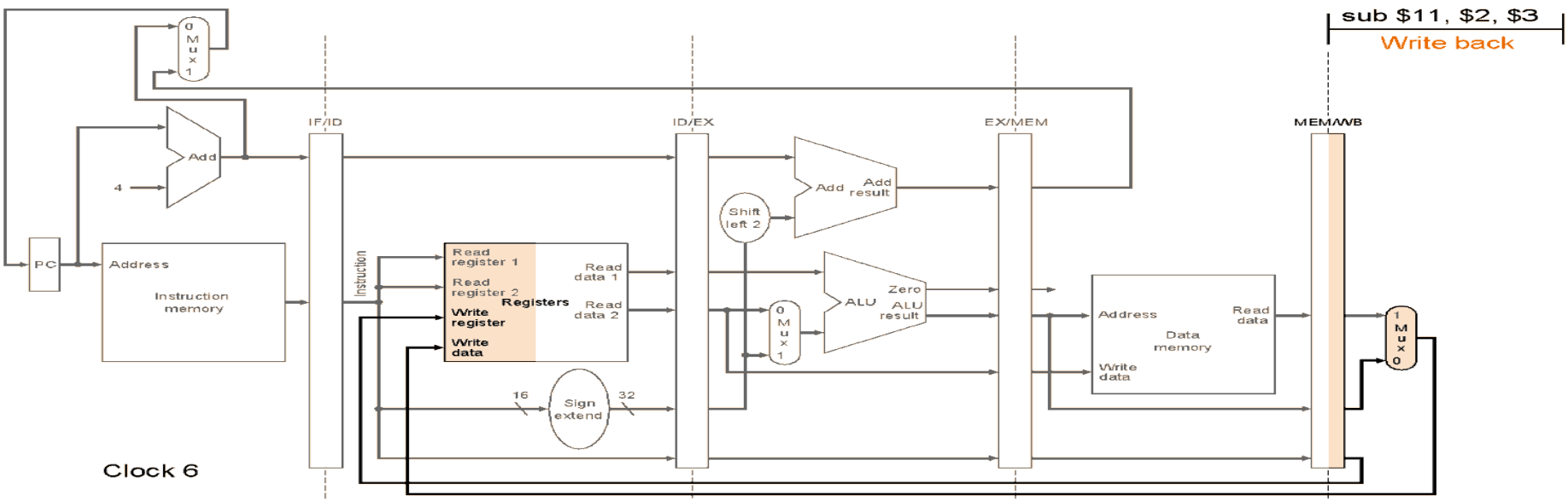

16
Sign extend
32
Shift left 2
Add
Add result
ALU
Zero
ALU result
Address
Data memory
Read data
Write data
Clock 5

sub $11, $2, $3
Write back
IF/ID
ID/EX
EX/MEM
MEM/WB
Add
4
PC
Address
Instruction memory
Instruction
Read register 1
Read register 2
Registers
Write register
Write data
Read data 1
Read data 2
16
Sign extend
32
Shift left 2
Add
Add result
ALU
Zero
ALU result
Address
Data memory
Read data
Write data
Clock 6

Κίνδυνοι Σωλήνωσης (Pipeline Hazards)

- Δομικοί Κίνδυνοι (structural hazards)

  Το υλικό δεν μπορεί να υποστηρίξει το συνδυασμό των εντολών που θέλουμε να εκτελέσουμε στον ίδιο κύκλο μηχανής. (π.χ. ενιαία L1 $ για I & D)

- Κίνδυνοι Ελέγχου (control hazards)

  Το υλικό δεν μπορεί να προχωρήσει την εκτέλεση επόμενων εντολών καθώς αναμένεται η ολοκλήρωση της εκτέλεσης μιας εντολής (π.χ. Branches)

- Κίνδυνοι Δεδομένων (data hazards)

Κίνδυνοι Δεδομένων (Data Hazards) / Το σχήμα προώθησης (forwarding)

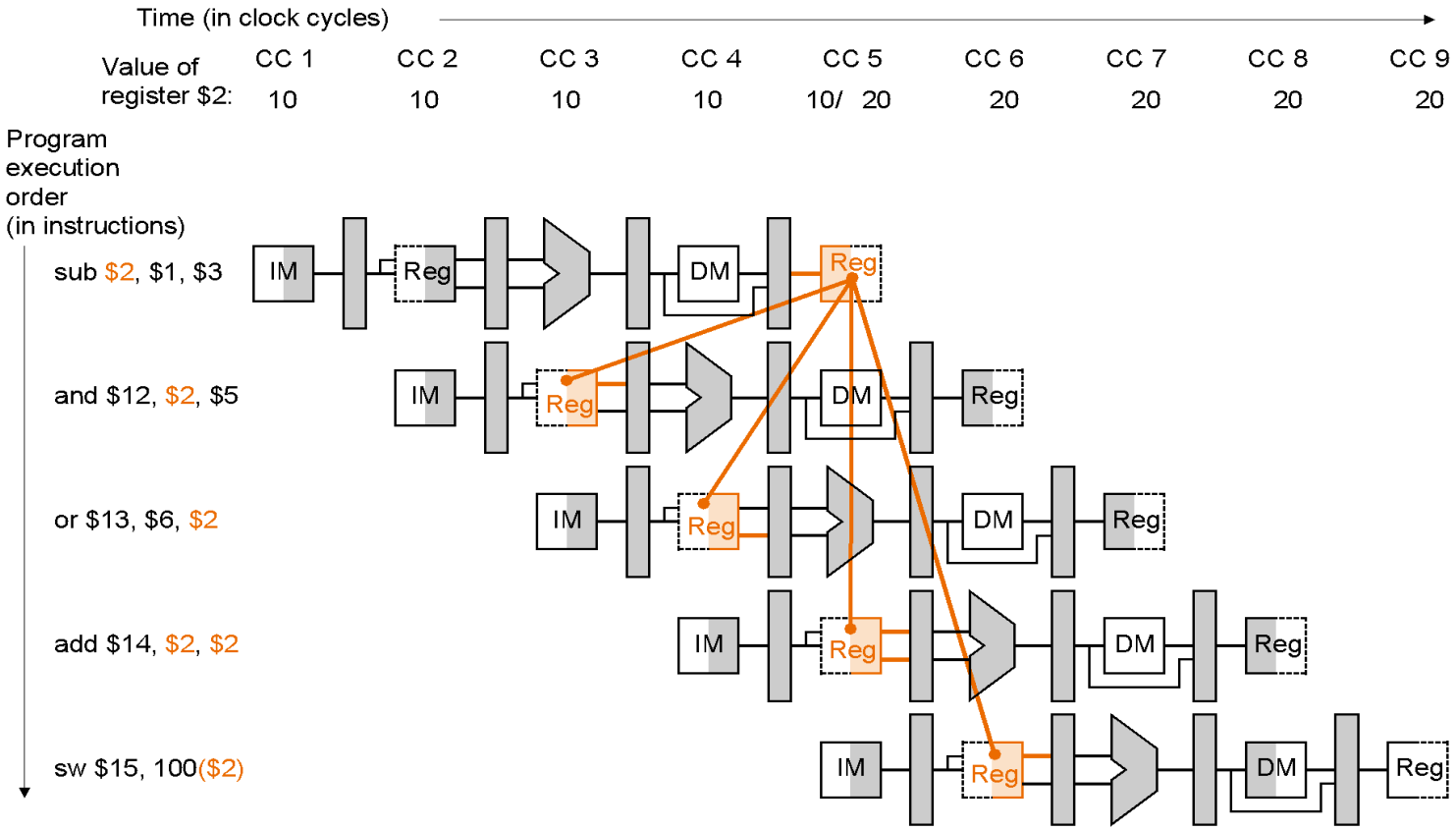

```
sub    $2,  $1, $3   # καταχωρητής $2 γράφεται από τη sub
and    $12, $2, $5   # 1ος τελεστέος ($2) εξαρτάται από sub
or     $13, $6, $2   # 2ος τελεστέος ($2) εξαρτάται από sub
add    $14, $2, $2   # 1ος&2ος τελεστέος $2) -//- από sub
sw     $15, 100($2) # offset ($2)          -//- από sub
```

Εξαρτήσεις Δεδομένων

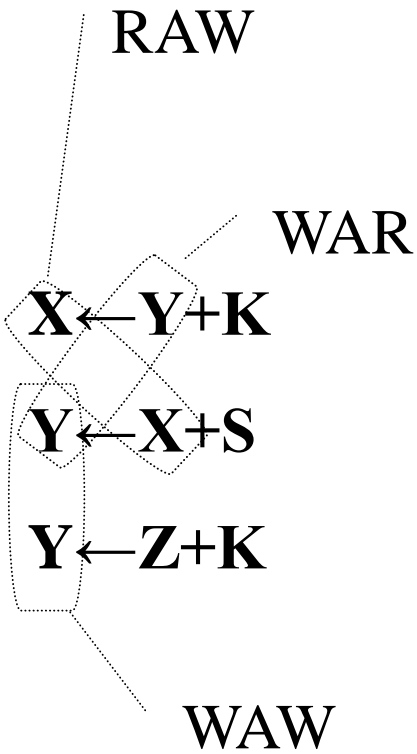

- RAW (Read-After-Write) (true-dependence)

  Η ανάγνωση ενός καταχωρητή πρέπει να ακολουθεί την εγγραφή στον ίδιο καταχωρητή από προηγούμενη εντολή
- WAR: (Write-After-Read) (anti-dependence)

  Η εγγραφή σε ένα καταχωρητή πρέπει να ακολουθεί την ανάγνωσή του από προηγούμενη εντολή
- WAW: (Write-After-Write) (output-dependence)

  Η εγγραφή σε ένα καταχωρητή πρέπει να ακολουθεί όλες τις εγγραφές στον ίδιο καταχωρητή από προηγούμενες εντολές

RAW

```
add $t0, $s0, $s1
sub $t2, $t0, $s3
or  $s3, $t7, $s2
mult $t2, $t7, $s0
```

True dependence –

WAR

```
add $t0, $s0, $s1
sub $t2, $t0, $s3
or  $s3, $t7, $s2
mult $t2, $t7, $s0
```

Name dependence -
antidependence –

WAW

```
add $t0, $s0, $s1
sub $t2, $t0, $s3
or  $s3, $t7, $s2
mult $t2, $t7, $s0
```

name dependence -
output dependence –

Identify all the dependencies

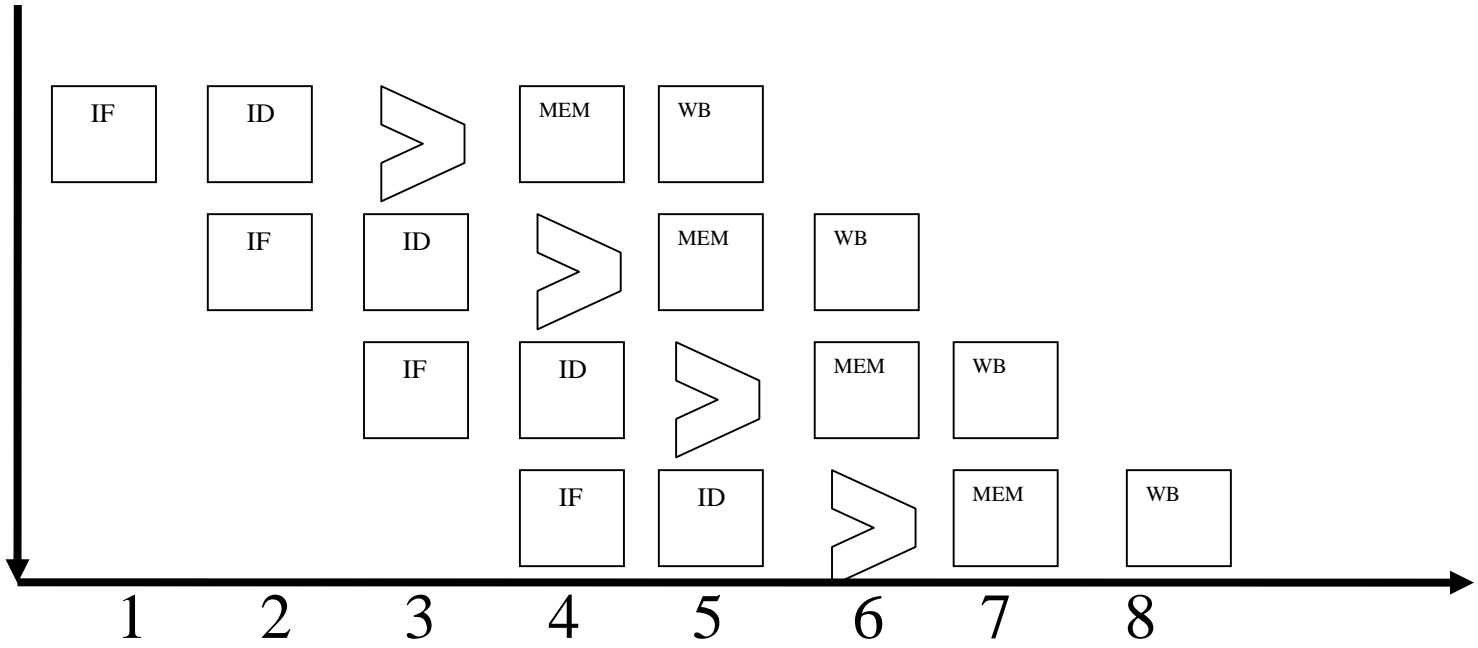

RAW
WAR
WAW

add $t0, $s0, $s1

sub $t2, $t0, $s3

or $s3, $t7, $s2

mul $t2, $t7, $s0

Which dependencies cause hazards? (stalls)

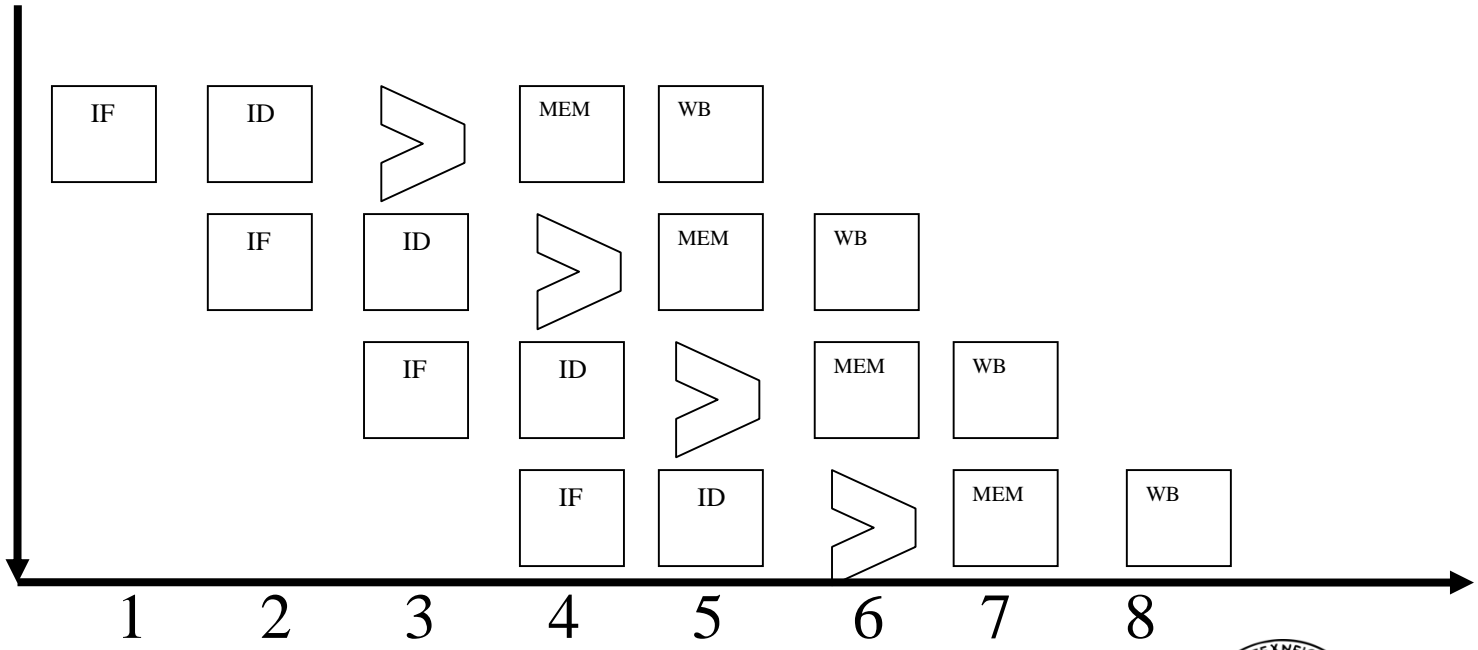

RAW
WAR
WAW

add $t0, $s0, $s1

sub $t2, $t0, $s3

or $s3, $t7, $s2

mul $t2, $t7, $s0

Let's reorder the or

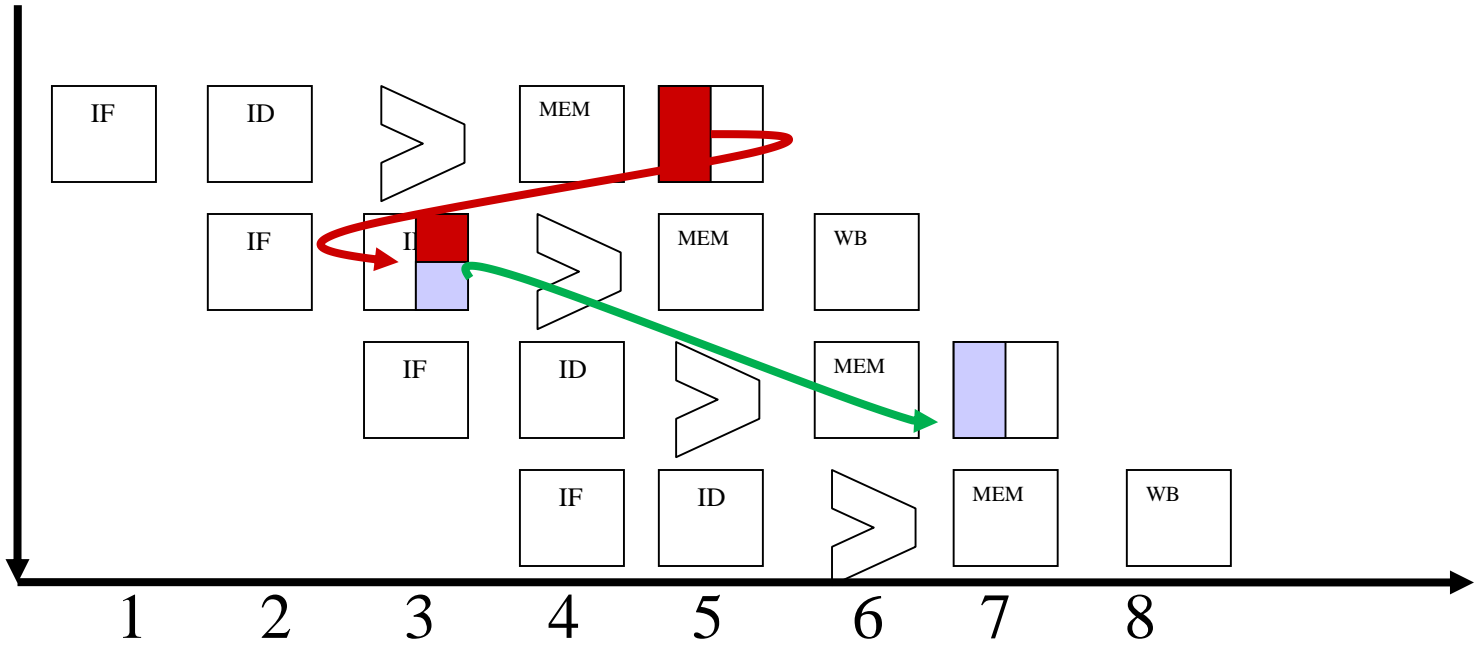

RAW
WAR
WAW

add $t0, $s0, $s1

sub $t2, $t0, $s3

or $s3, $t7, $s2

mul $t2, $t7, $s0

Let's reorder the or

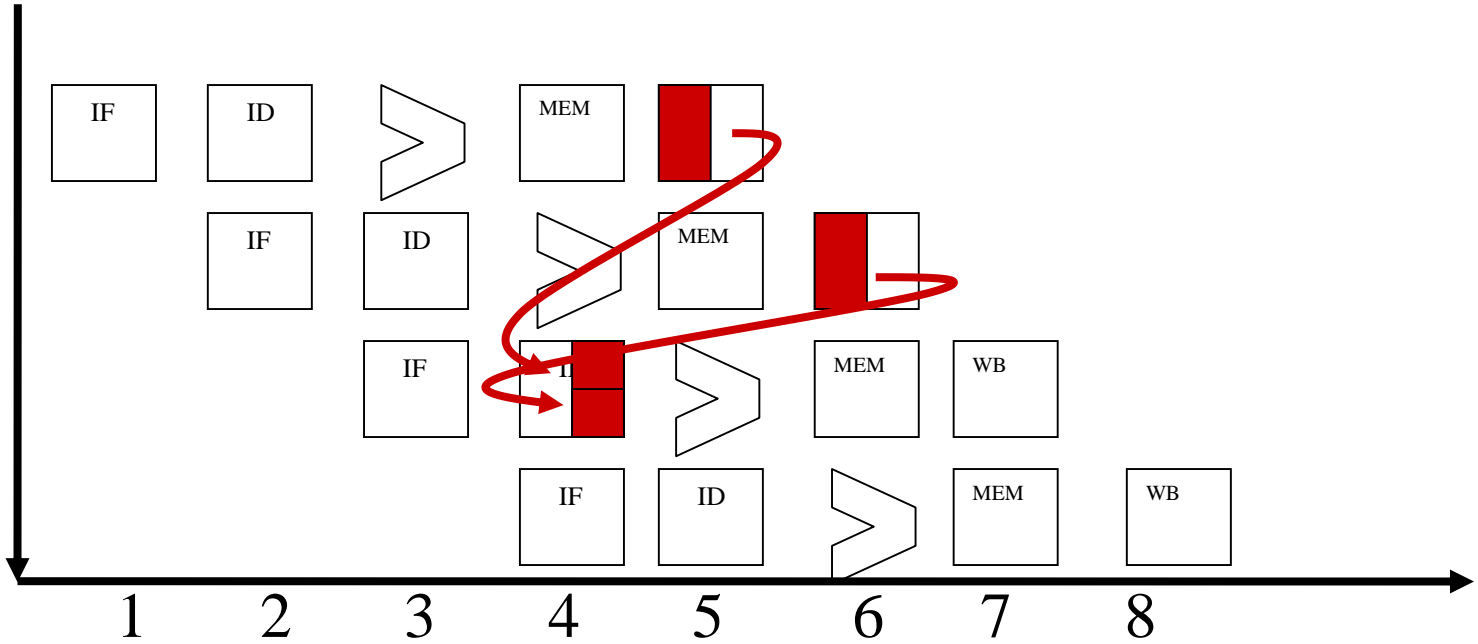

RAW
WAR
WAW

add $t0, $s0, $s1

or $s3, $t7, $s2

RAW

sub $t2, $t0, $s3

mul $t2, $t7, $s0

Let's reorder the mul

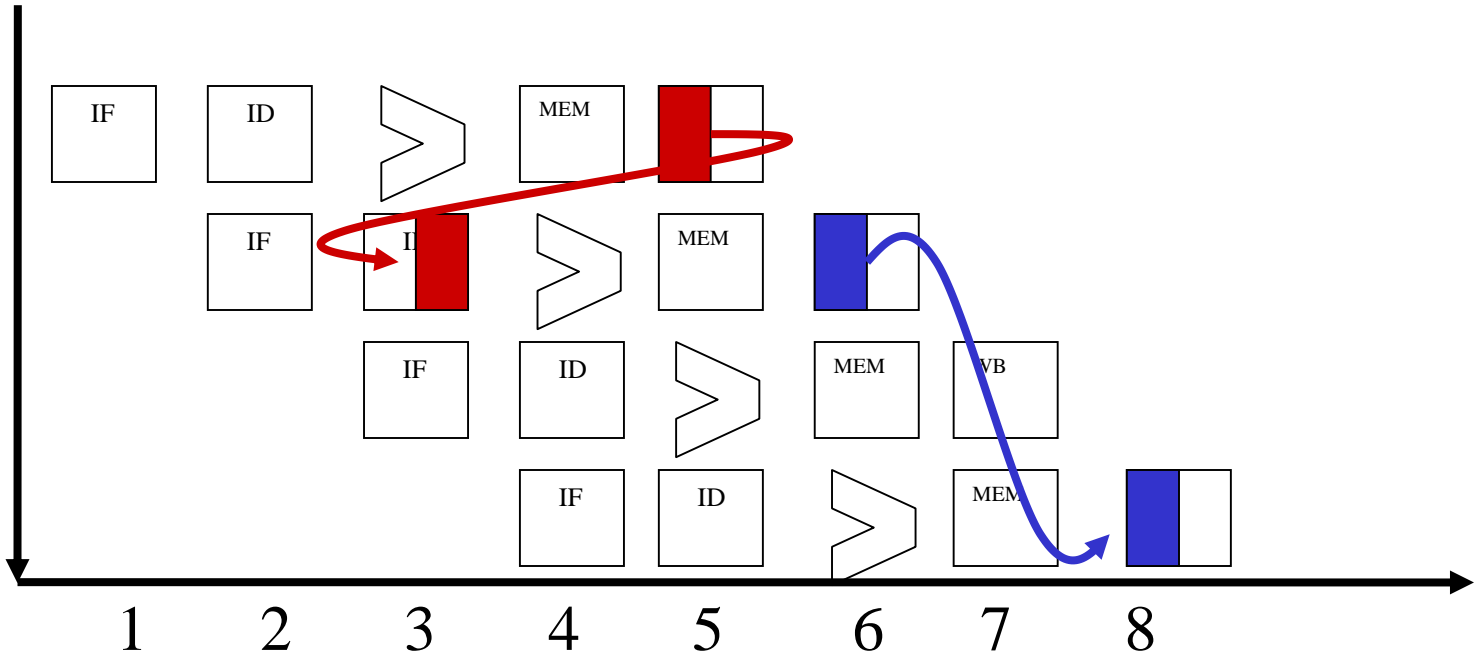

RAW
WAR
WAW

add $t0, $s0, $s1

sub $t2, $t0, $s3

or $s3, $t7, $s2

mul $t2, $t7, $s0

Let's reorder the mul

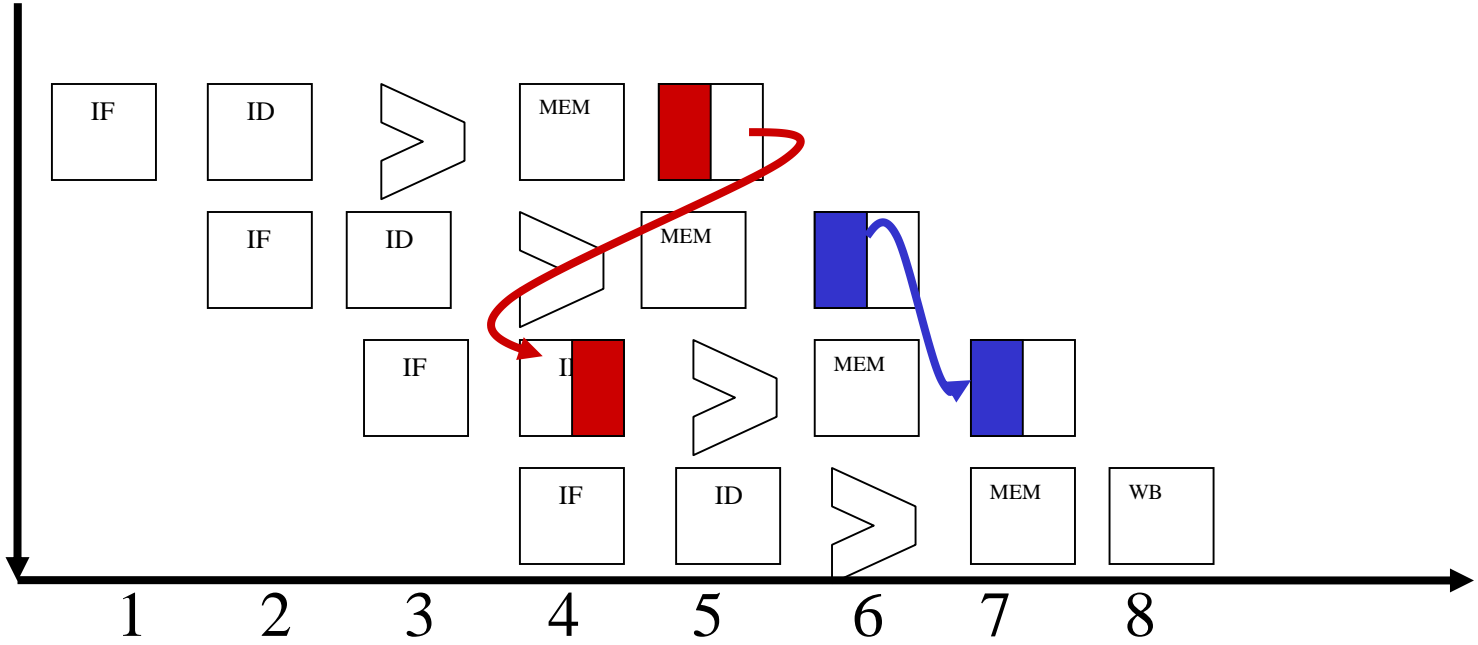

RAW
WAR
WAW

add $t0, $s0, $s1

mul $t2, $t7, $s0

sub $t2, $t0, $s3

or $s3, $t7, $s2

How to alleviate name dependencies?

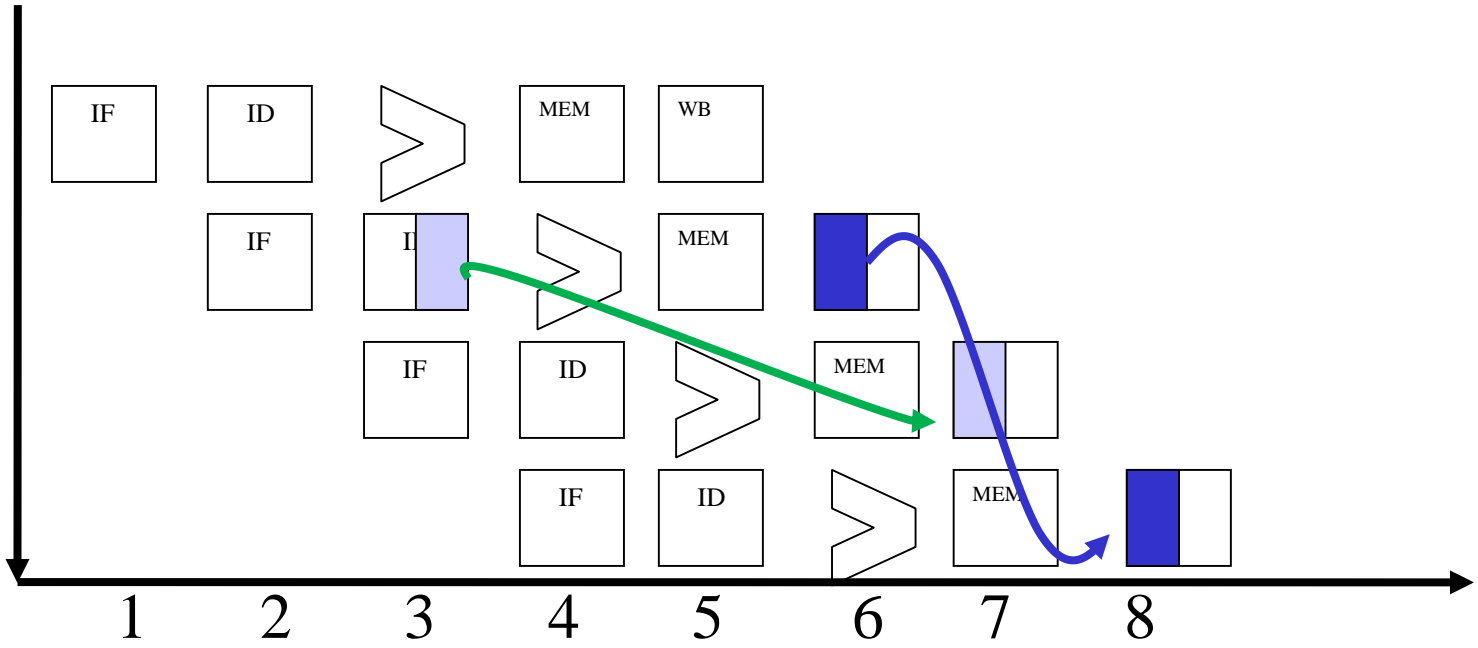

add $t0, $s0, $s1

sub $t2, $t0, $s3

or $s3, $t7, $s2

mul $t2, $t7, $s0

Data Hazards:

Οι εντολές ανταλλάσσουν μεταξύ τους δεδομένα μέσω του Register File και της μνήμης.

Όταν η επόμενη εντολή-ες χρειάζεται για όρισμα (ανάγνωση) κάτι που δεν έχει προλάβει να γράψει η προηγούμενη

	1	2	3	4	5	6	7	8	9
sub $2,$1,$3	IF	ID	EX	MEM	WB				
and $12,$2,$5		IF	ID	EX	MEM	WB			
or $13,$6, $2			IF	ID	EX	MEM	WB		
add $14, $2,$2				IF	ID	EX	MEM	WB	
sw $15, 100($2)					IF	ID	EX	MEM	WB

Μία λύση είναι η καθυστέρηση(stall) του αγωγού (pipeline):

Προσθέτω δύο εντολές NOP:

```
sub $2,  $1, $3
nop
nop
and $12, $2, $5
or  $13, $6, $2
add $14, $2, $2
sw  $15, 100($2)
```

STALL (κύκλοι αναμονής)

	1	2	3	4	5	6	7	8	9	10	11
sub $2,$1,$3	IF	ID	EX	MEM	WB						
nop		IF	ID								
nop			IF	ID							
and $12,$2,$5				IF	ID	EX	MEM	WB			
or $13,$6, $2					IF	ID	EX	MEM	WB		
add $14, $2,$2						IF	ID	EX	MEM	WB	
sw $15, 100($2)							IF	ID	EX	MEM	WB

Πιο κομψή λύση είναι η προώθηση (forwarding):

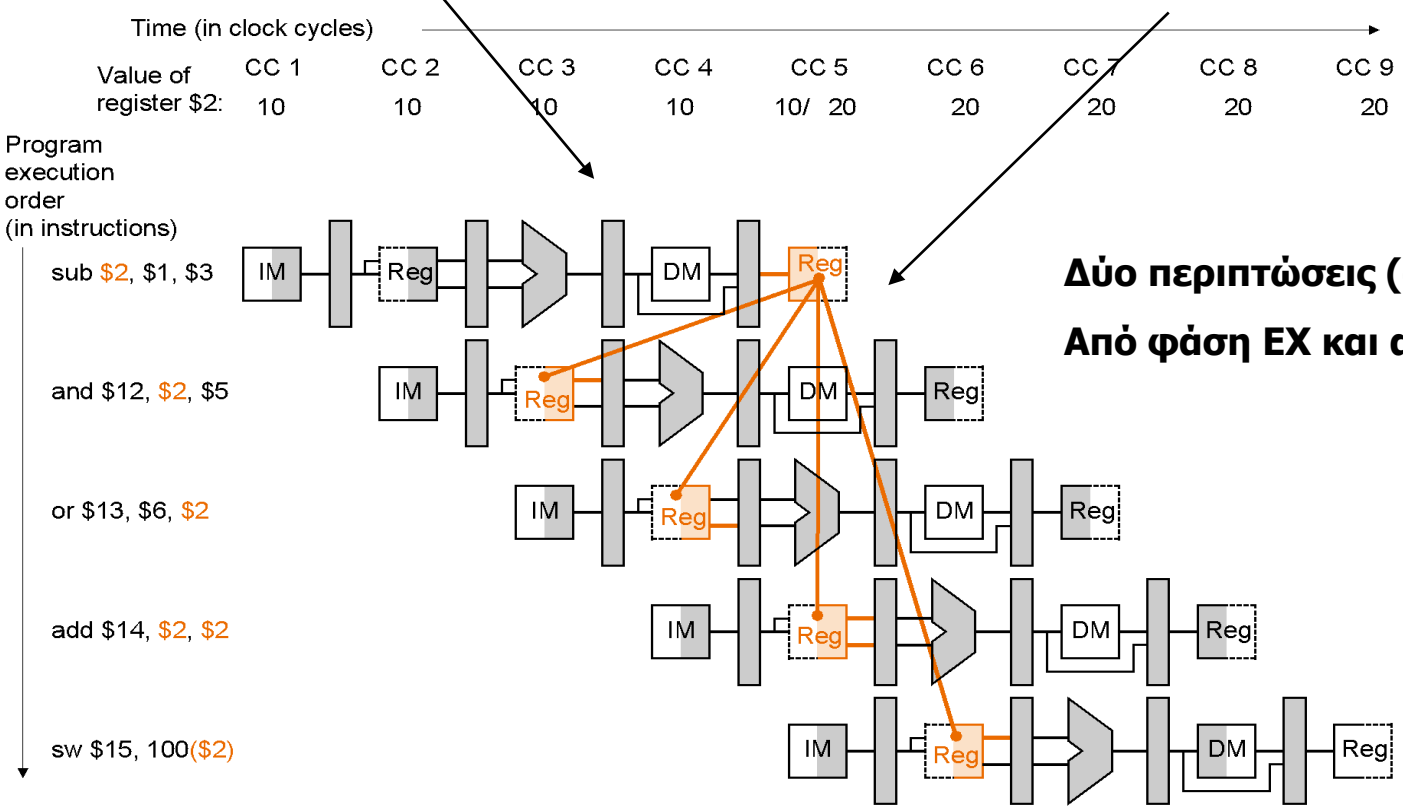

Έχουμε εξάρτηση δεδομένων RAW. Τα αποτελέσματα γράφονται είτε στην μνήμη είτε στο register file.

Στην περίπτωση R-TYPE:

Αποθηκεύονται στο RegFile, παράγονται όμως μετά την ALU, άρα είναι διαθέσιμα στον EX/MEM

Πώς θα βρούν η επόμενη και η μεθεπόμενη εντολή στη φάση EX τα σωστά ορίσματα:

1. Προωθούμε το EX/MEM αποτέλεσμα ως είσοδο για την ALU πράξη της επόμενης εντολής

2. Το ίδιο κάνουμε για τη μέθεπόμενη εντολή, προωθούμε το MEM/WB αποτέλεσμα, ως είσοδο για την ALU πράξη της μεθεπόμενης εντολή

Είσοδο στην ALU όχι μόνο από ID/EX καταχωρητή!!

1a. EX/MEM.RegisterRd = ID/EX.RegisterRs

1b. EX/MEM.RegisterRd = ID/EX.RegisterRt

2a. MEM/WB.RegisterRd = ID/EX.RegisterRs

2b. MEM/WB.RegisterRd = ID/EX.RegisterRt

Δύο περιπτώσεις (αιτίες) για hazard:

Από φάση EX και από φάση MEM

sub-and hazard: EX/MEM.RegisterRd = ID/EX.RegisterRs = $2

sub-or hazard: MEM/WB.RegisterRd = ID/EX.RegisterRt = $2

Forwarding:

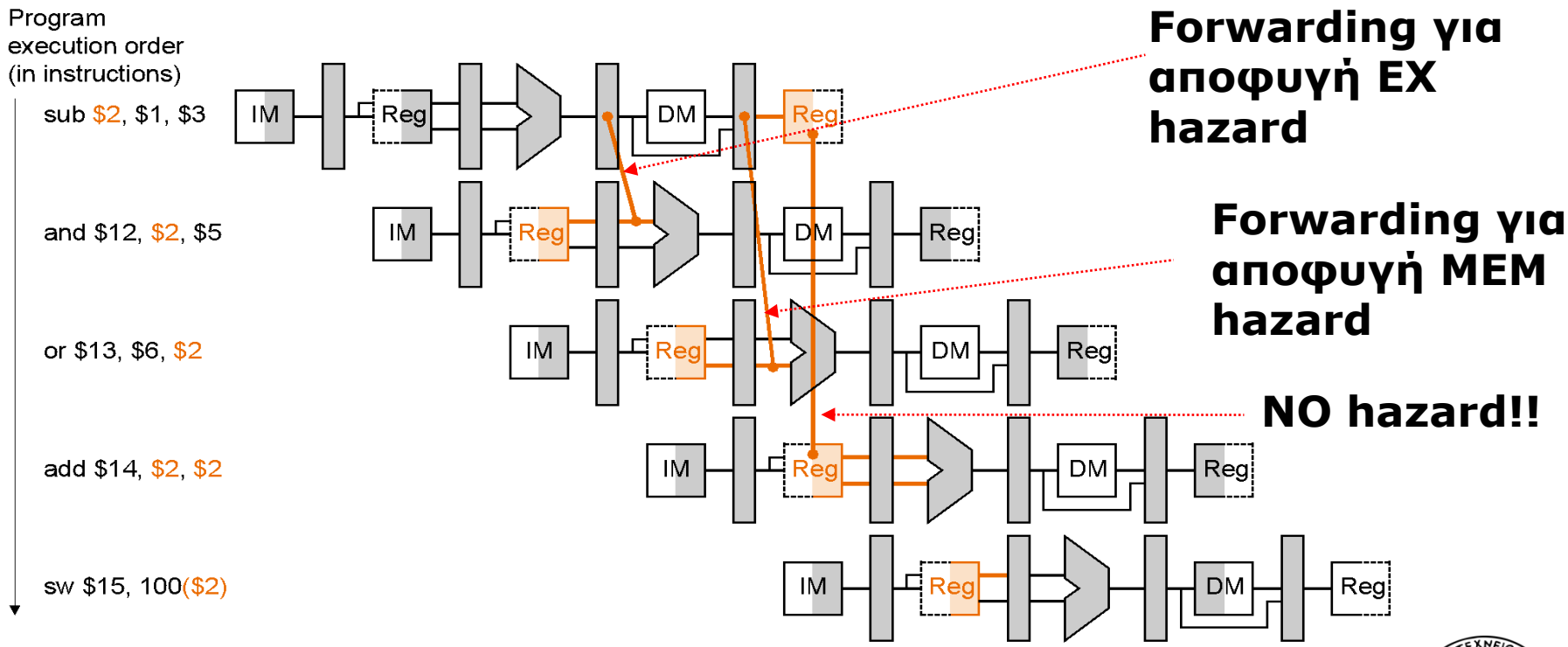

Πρώτα ανιχνεύουμε την πιθανή αιτία κινδύνου

Μετά κάνουμε προώθηση της κατάλληλης τιμής

Time (in clock cycles) →

	CC 1	CC 2	CC 3	CC 4	CC 5	CC 6	CC 7	CC 8	CC 9
Value of register $2 :	10	10	10	10	10/ 20	20	20	20	20
Value of EX/MEM :	X	X	X	20	X	X	X	X	X
Value of MEM/WB :	X	X	X	X	20	X	X	X	X

Συνθήκες ελέγχου των κινδύνων:

1. <u>EX hazard:</u>

```
if (EX/MEM.RegWrite
and (EX/MEM.RegisterRd≠0)
and (EX/MEM.RegisterRd = ID/EX.RegisterRs)) ForwardA = 10

if  (EX/MEM.RegWrite
and (EX/MEM.RegisterRd≠0)
and  (EX/MEM.RegisterRd = ID/EX.RegisterRt)) ForwardB=10
```

2. MEM hazard:

```
if  (MEM/WB.RegWrite
and (MEM/WB.RegisterRd≠0)
and (EX/MEM.RegisterRd = ID/EX.RegisterRs)) ForwardA = 01

if  (MEM/WB RegWrite
and (MEM/WB.RegisterRd≠0)
and (MEM/WB.RegisterRd = ID/EX.RegisterRt)) ForwardB = 01
```

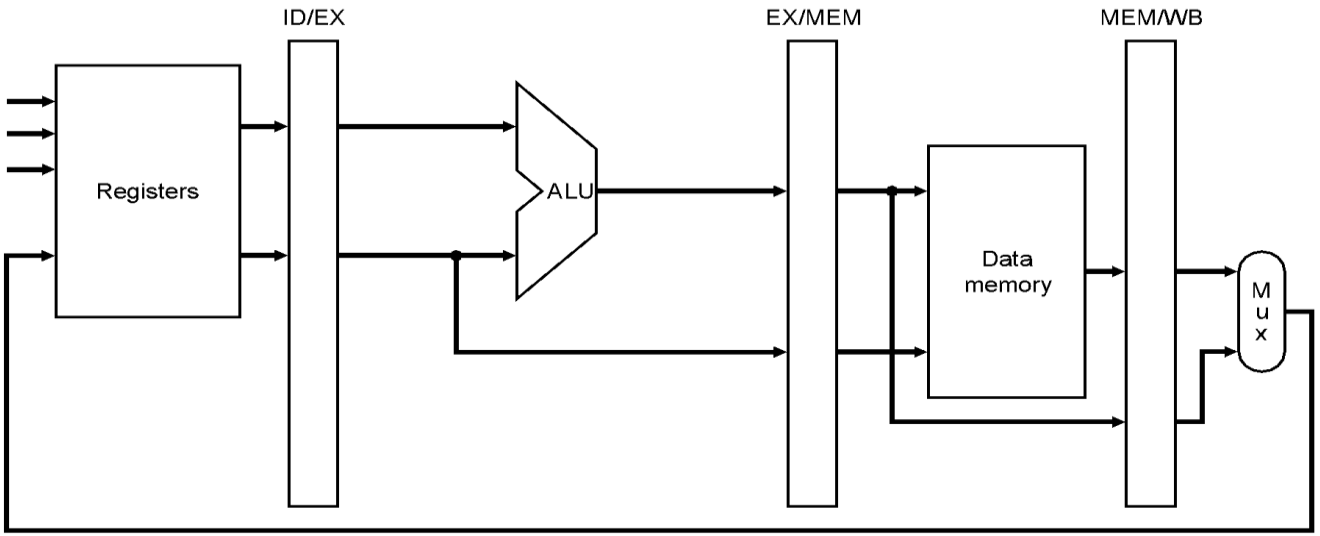

a.

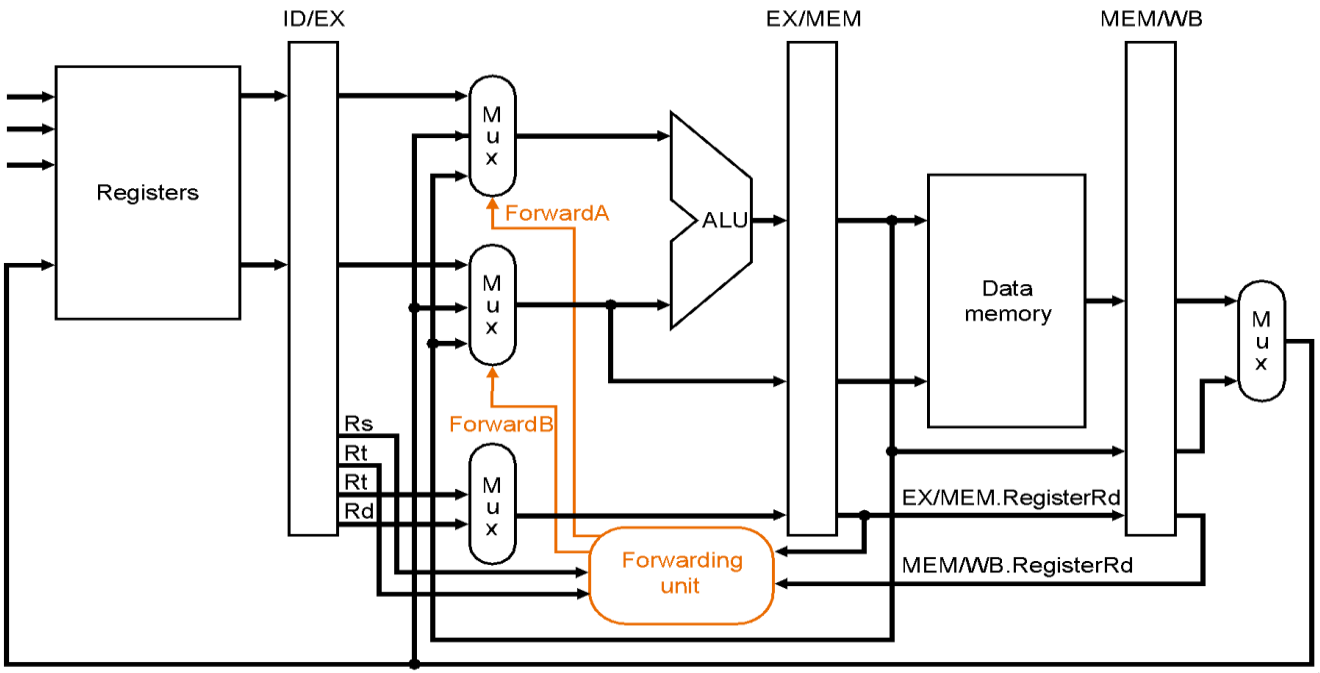

No forwarding

Pipelining χωρίς forwarding

b. With forwarding

<u>Forwarding paths</u>:
Από:
a) EX/MEM register
και από:
b) MEM/WB register
προς τις εισόδους της ALU

Datapath to resolve hazards via forwarding:

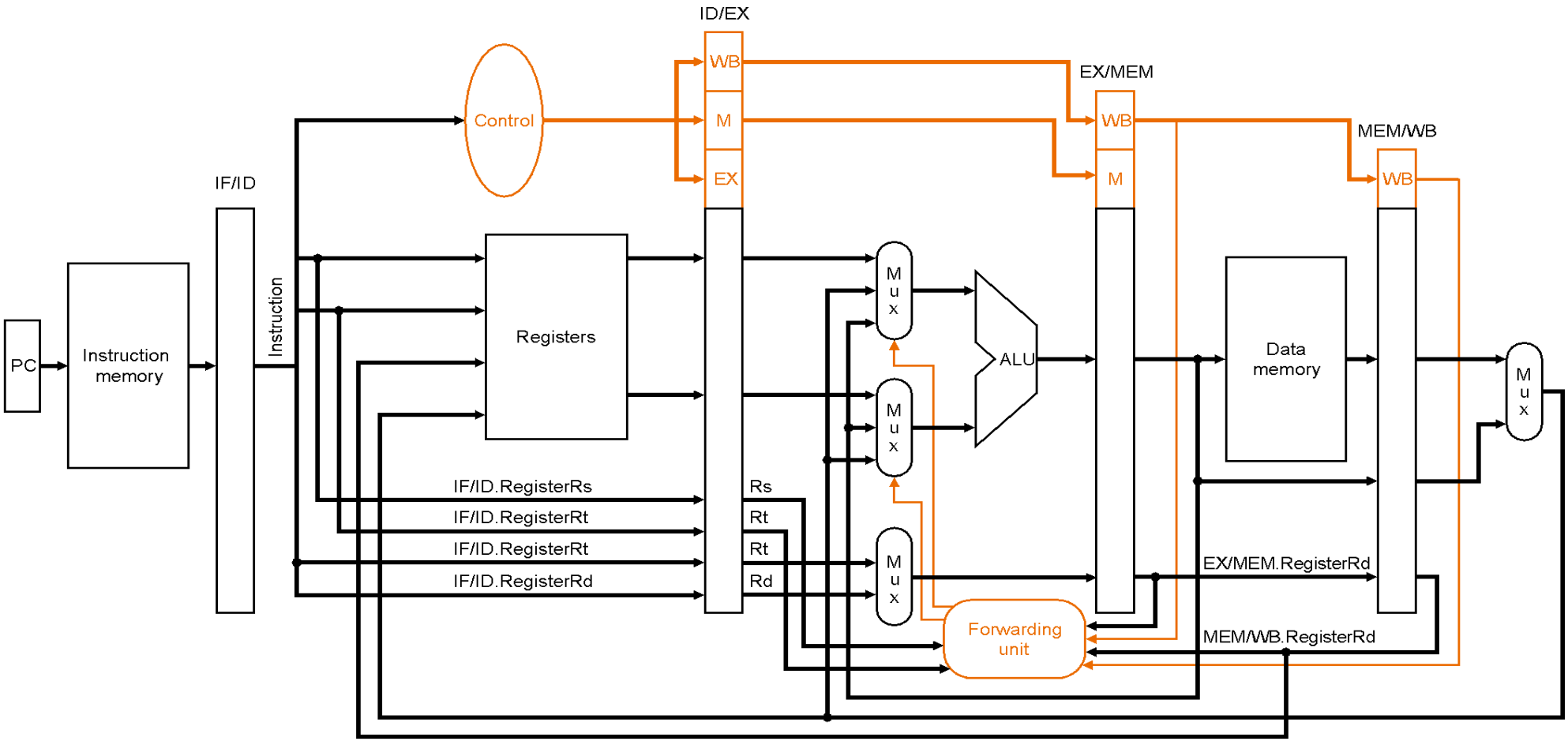

Σχεδιασμός Control

- Είσοδοι
  - Πεδία του instruction
- Έξοδοι
  - Σήματα ελέγχου ALU
  - Σήματα ελέγχου μνήμης
  - Πολυπλέκτες
- Finite State Machine

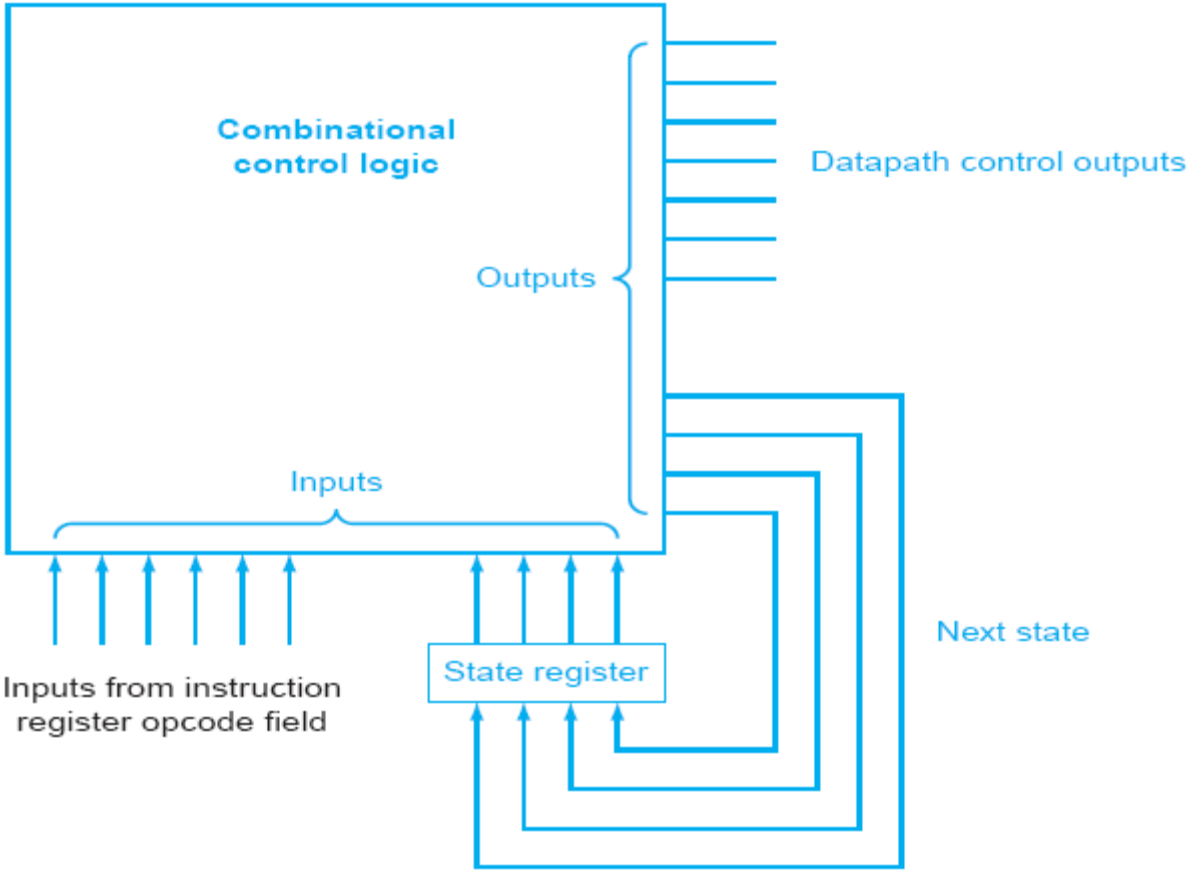

Σχεδιασμός Control FSM (Multicycle datapath)

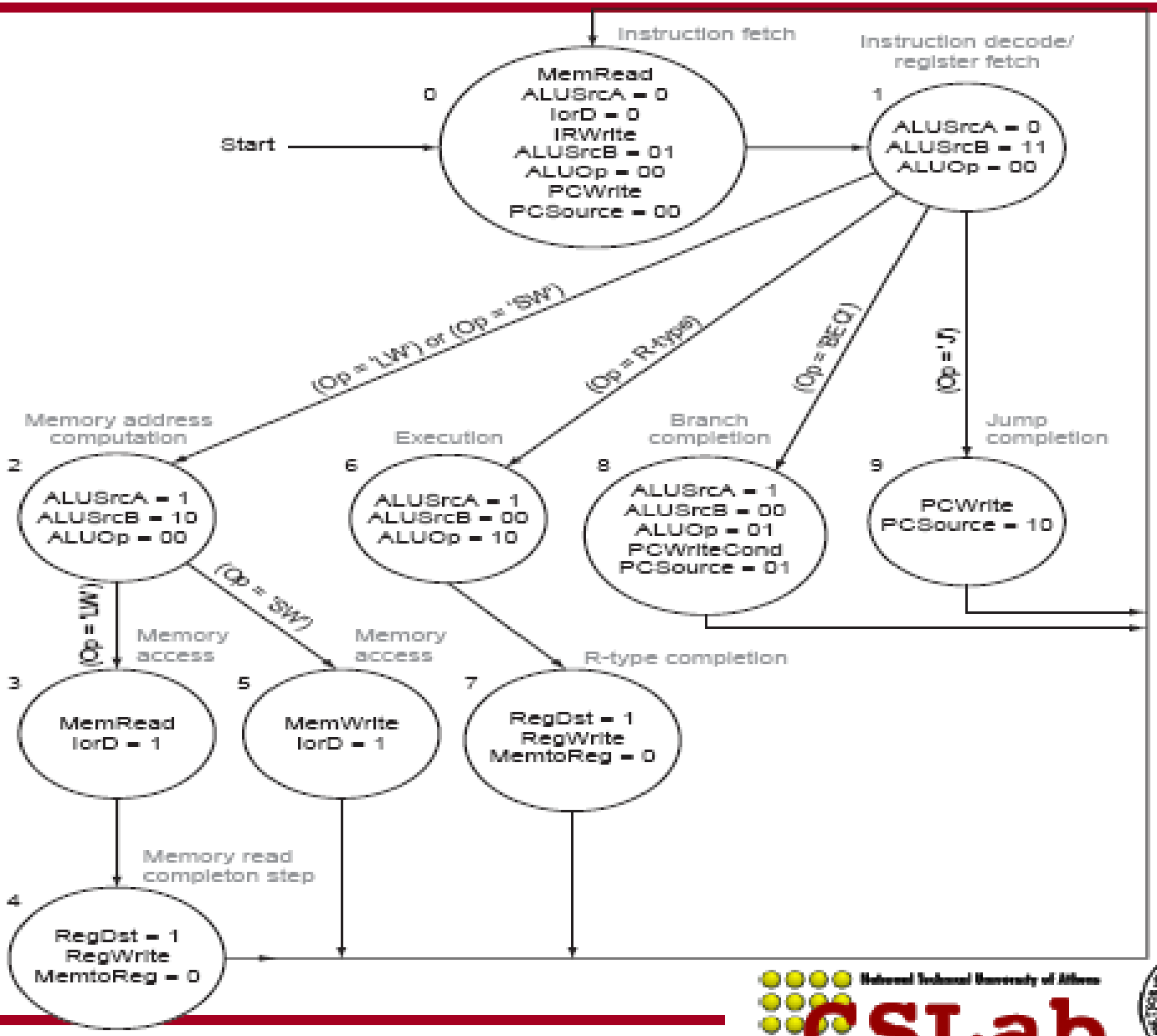

Multicycle datapath

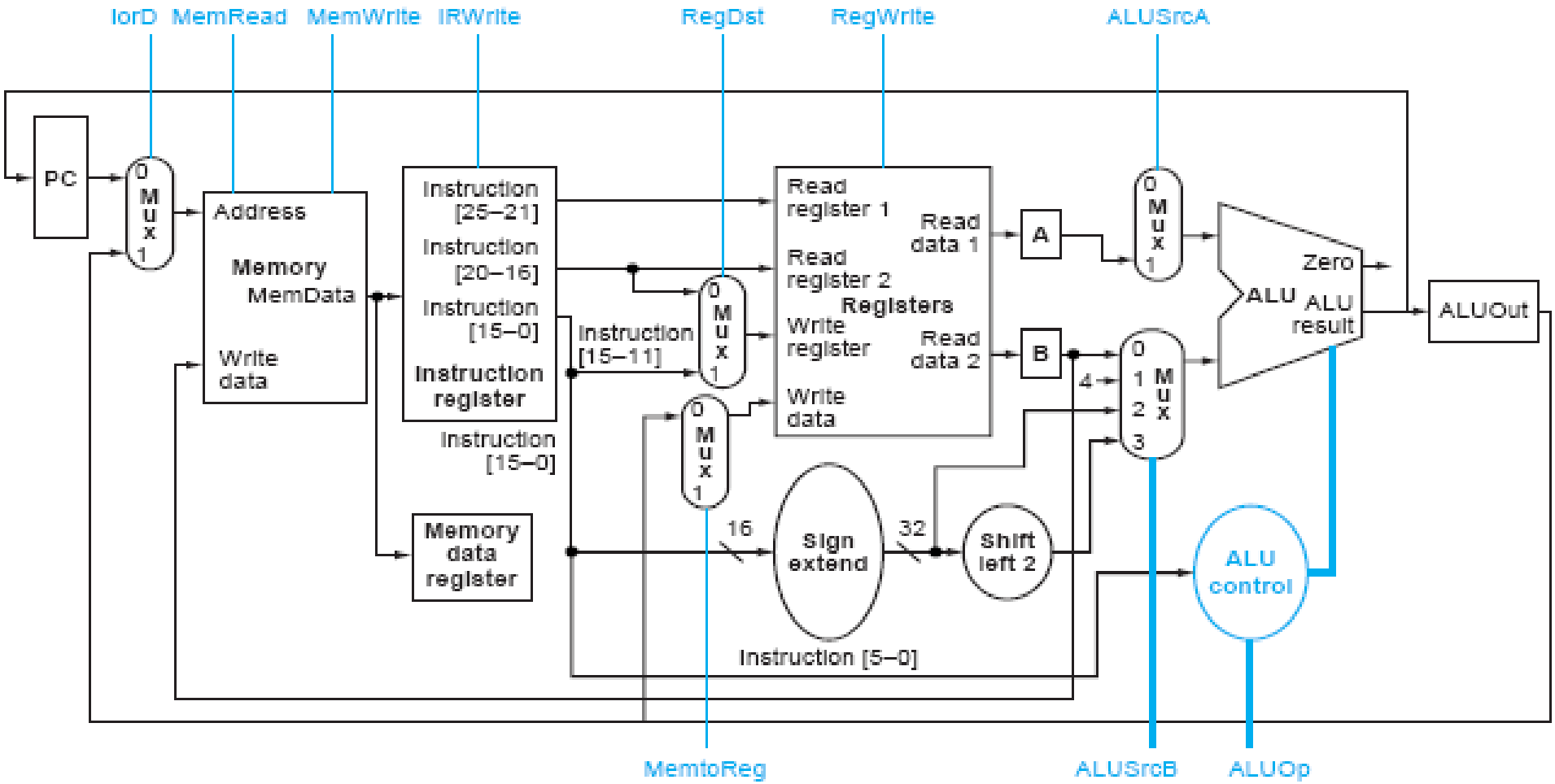

Datapath to resolve hazards via forwarding:

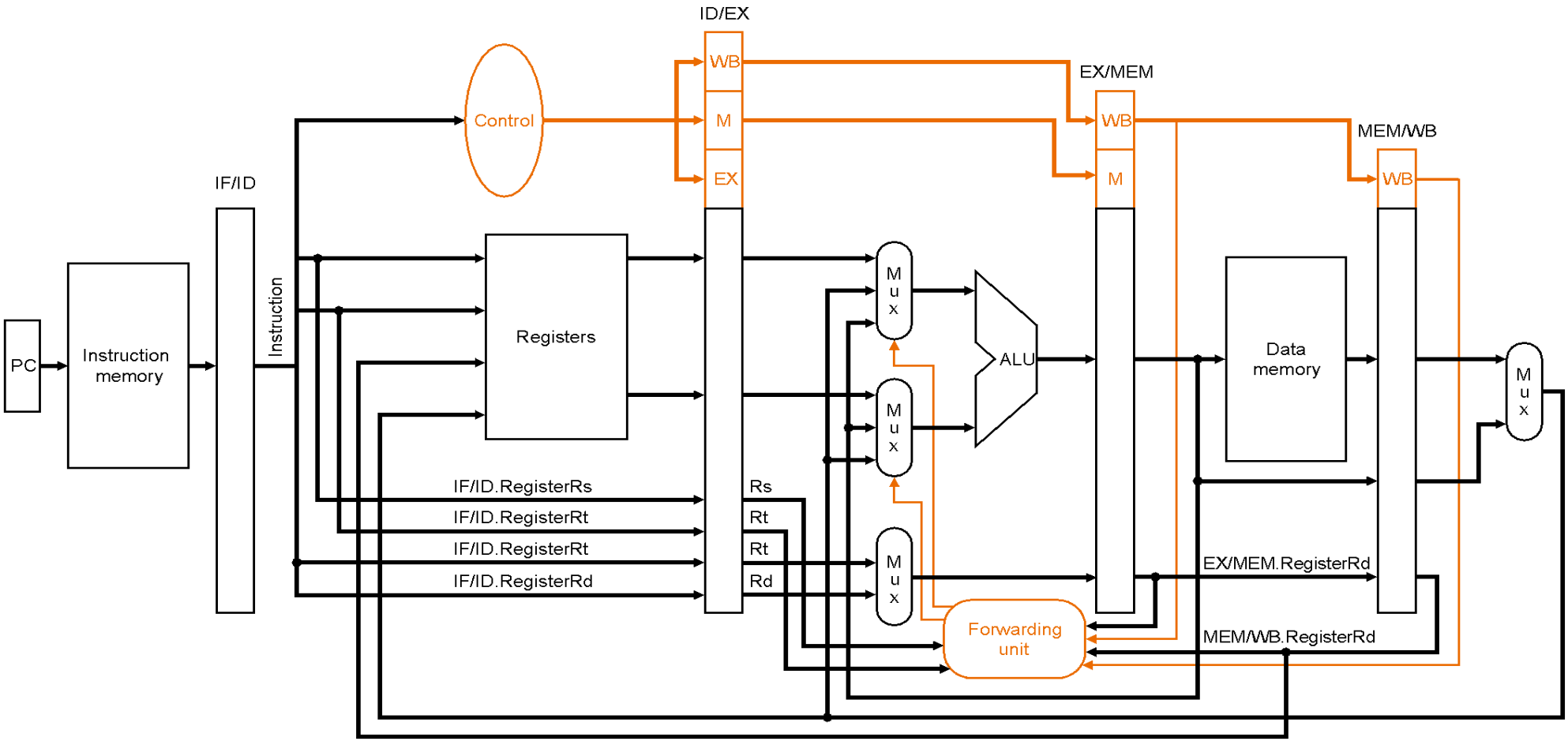

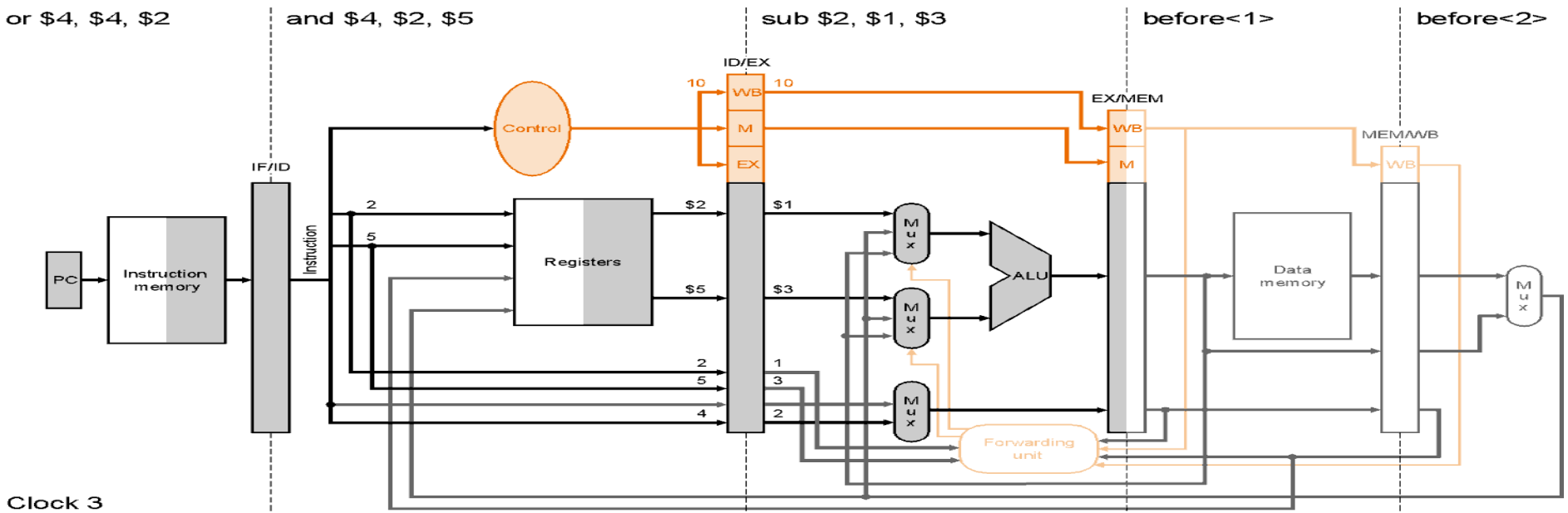
or $4, $4, $2
and $4, $2, $5
sub $2, $1, $3
before<1>
before<2>
ID/EX
EX/MEM
MEM/WB
IF/ID
Control
WB
M
EX
PC
Instruction memory
Instruction
Registers
$2
$5
$1
$3
Mux
ALU
Data memory
Forwarding unit
Clock 3

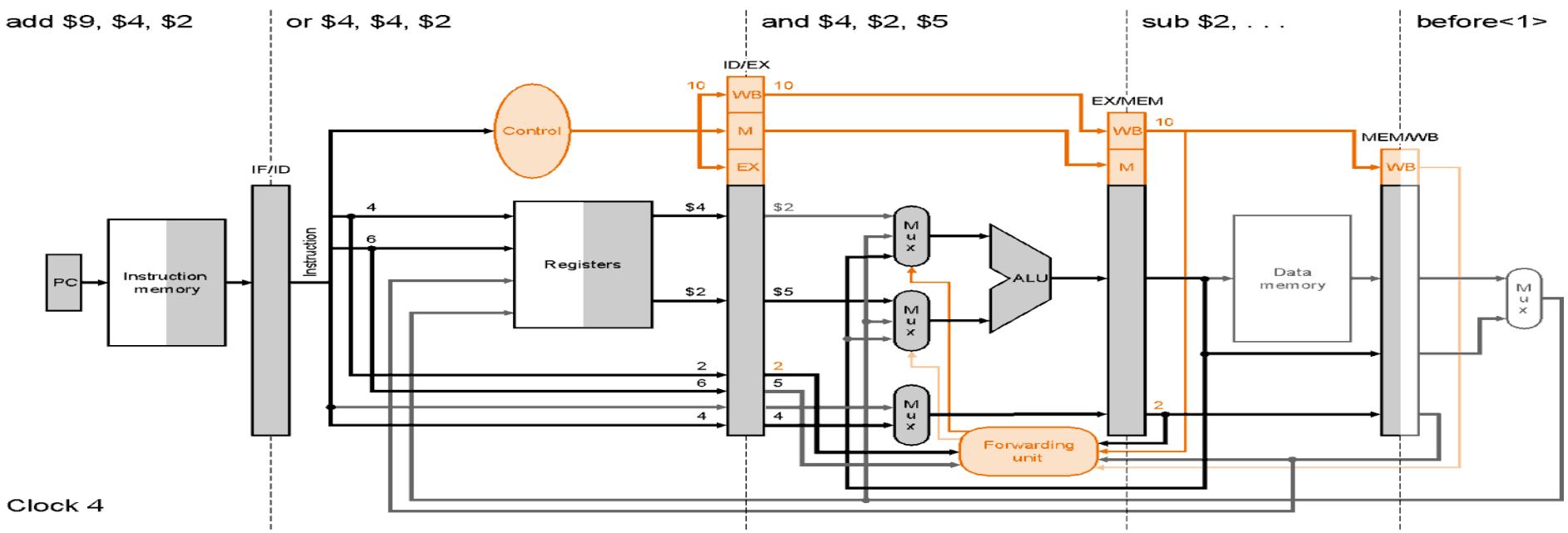
add $9, $4, $2
or $4, $4, $2
and $4, $2, $5
sub $2, . . .
before<1>
ID/EX
EX/MEM
MEM/WB
IF/ID
Control
WB
M
EX
PC
Instruction memory
Instruction
Registers
$4
$2
$5
Mux
ALU
Data memory
Forwarding unit
Clock 4

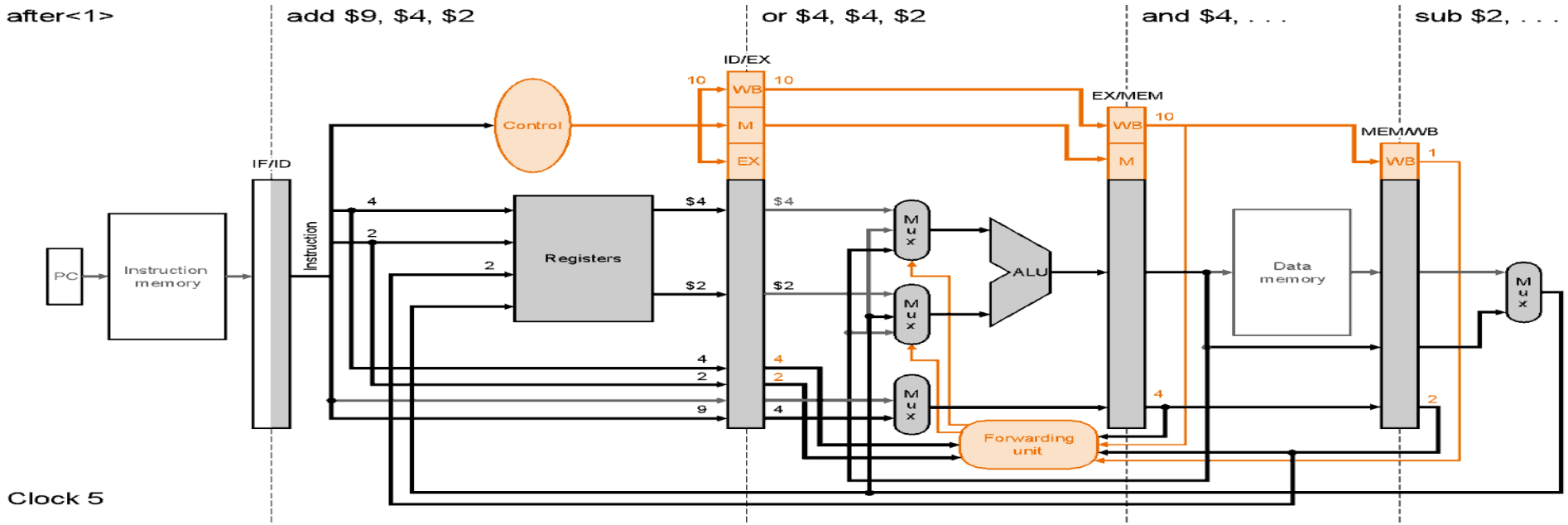
after<1>
add $9, $4, $2
or $4, $4, $2
and $4, . . .
sub $2, . . .
ID/EX
EX/MEM
MEM/WB
IF/ID
Control
WB
M
EX
PC
Instruction memory
Instruction
Registers
$4
$2
ALU
Mux
Data memory
Forwarding unit
Clock 5

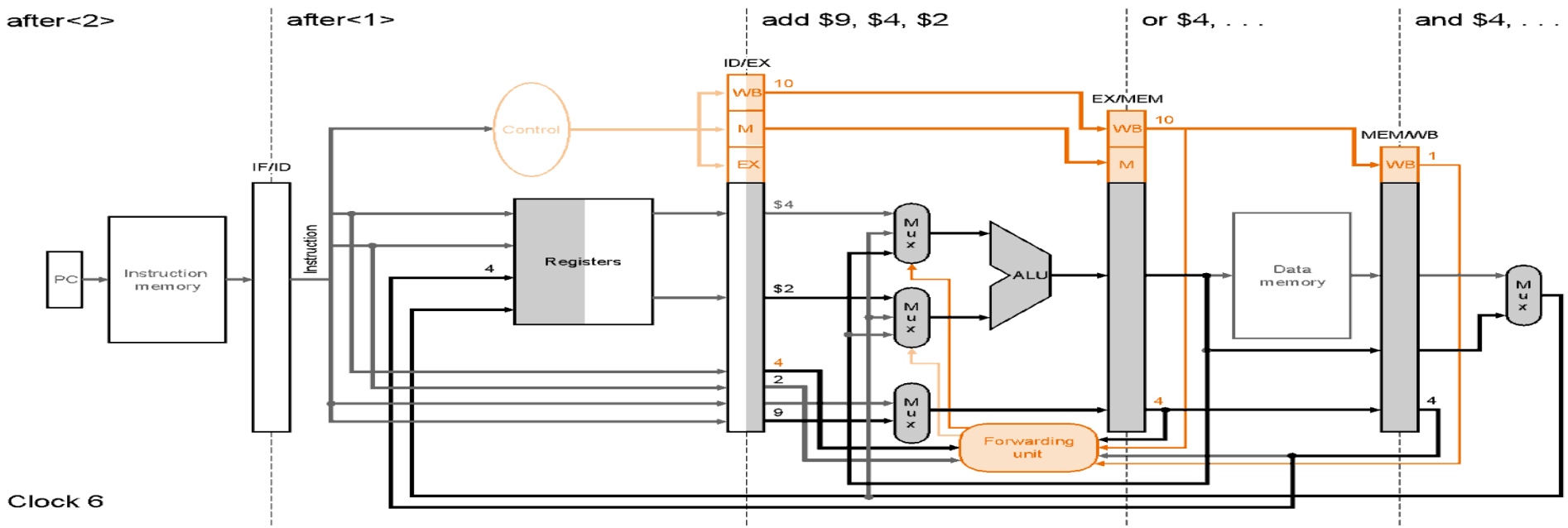
after<2>
after<1>
add $9, $4, $2
or $4, . . .
and $4, . . .
ID/EX
EX/MEM
MEM/WB
IF/ID
Control
WB
M
EX
PC
Instruction memory
Instruction
Registers
$4
$2
ALU
Mux
Data memory
Forwarding unit
Clock 6

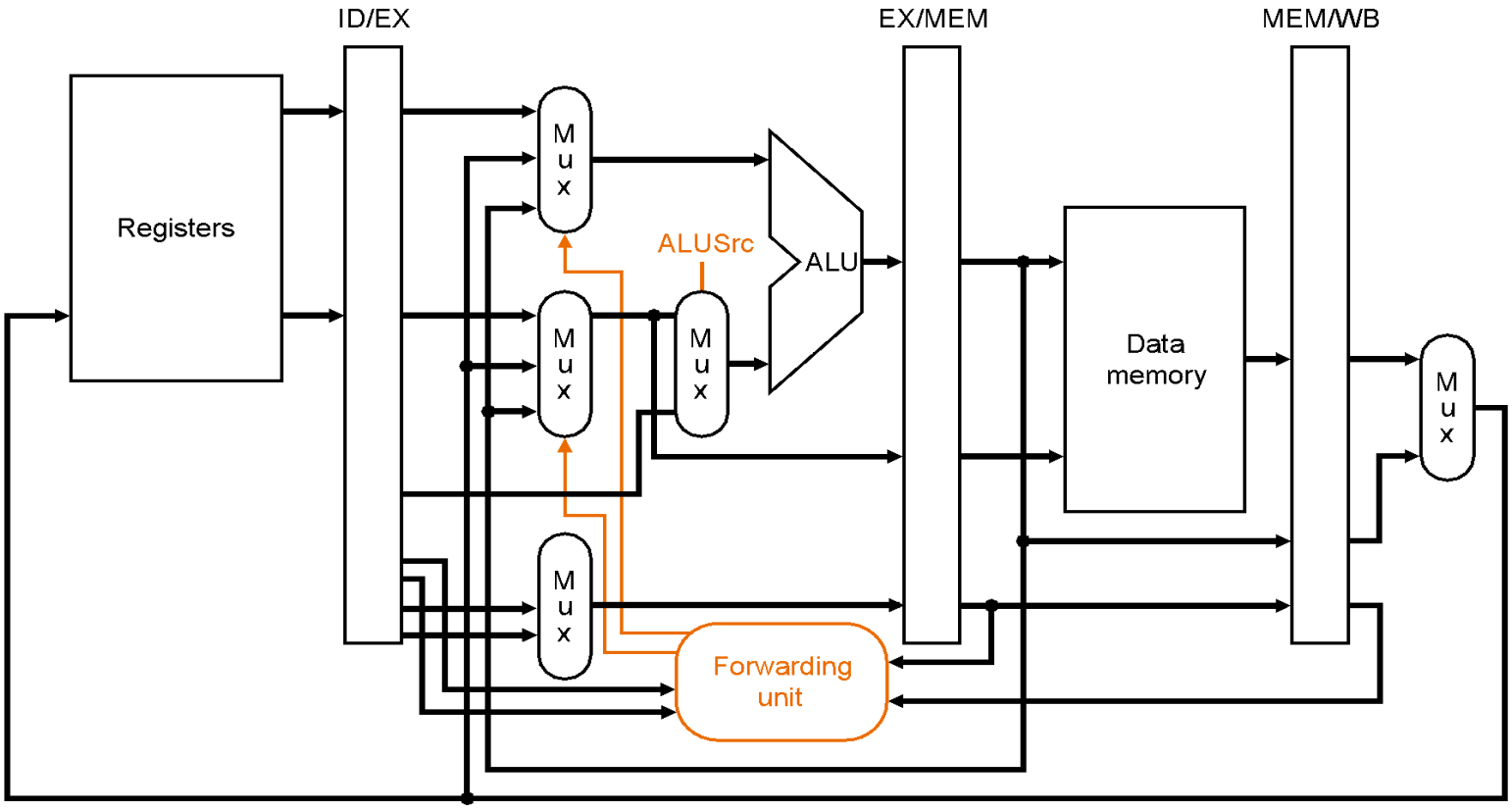
ID/EX
EX/MEM
MEM/WB
Registers
M
u
x
M
u
x
M
u
x
ALUSrc
M
u
x
ALU
Data
memory
M
u
x
Forwarding
unit

Κίνδυνοι δεδομένων (data hazards) και αναπόφευκτες καθυστερήσεις (stalls) εξ'αιτίας τους

Όταν η εντολή που κάνει write είναι R-TYPE, τότε το **αποτέλεσμα** είναι *έτοιμο* στην φάση EX (έξοδος ALU) και αποθηκέυεται, στο τέλος του κύκλου, στον EX/MEM καταχωρητή.

Οι επόμενες χρειάζονται τα ορίσματα στην φάση EX οπότε το forwarding δουλεύει. (αφού η εντολή που κάνει write θα βρίσκεται στις MEM και WB)

Το forwarding δεν δίνει όμως πάντα λύση!!

αναπόφευκτες καθυστερήσεις (stalls):

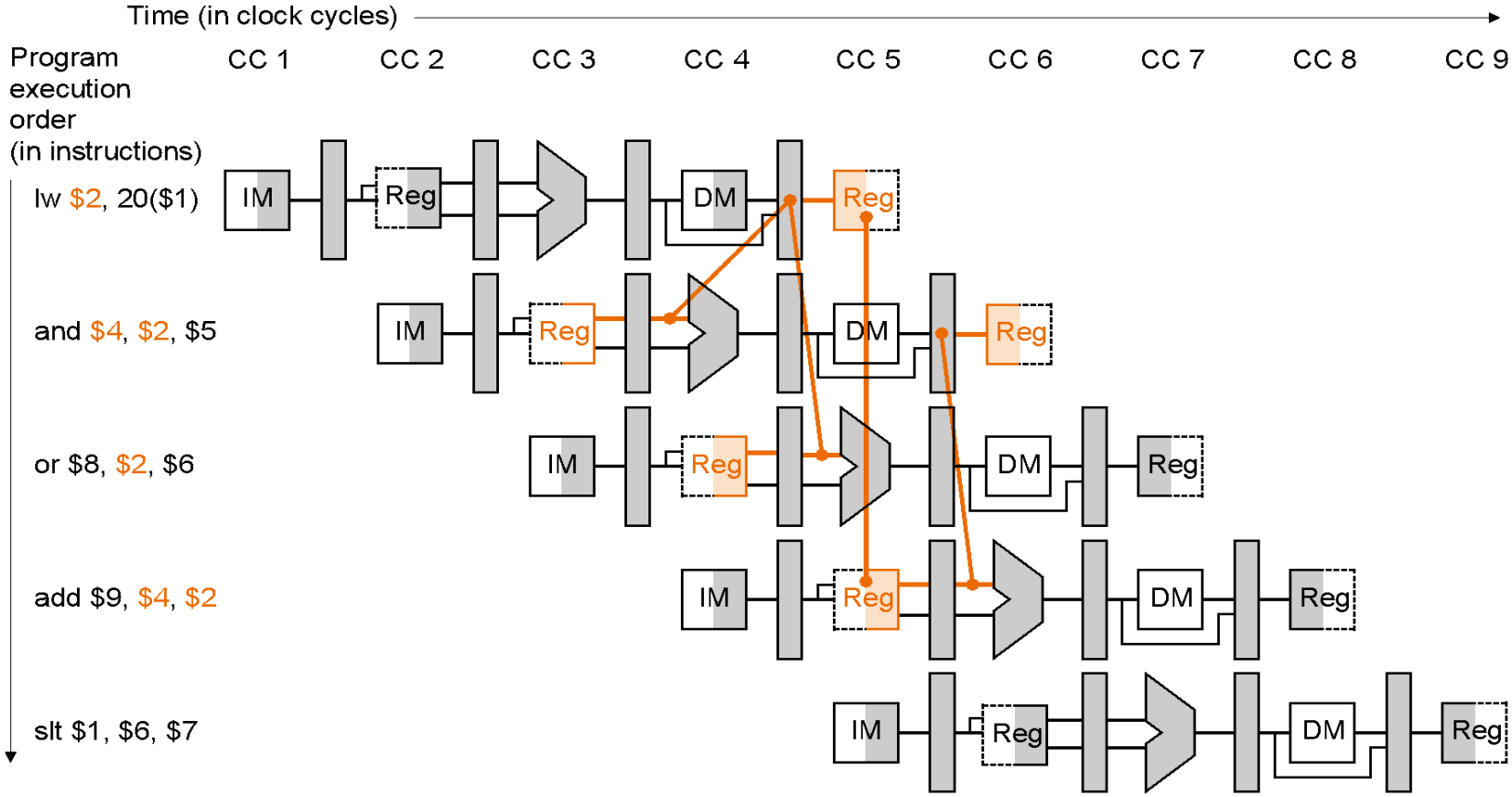

Όταν η προηγούμενη εντολή (που κάνει write) είναι load ή store, τότε το **αποτέλεσμα** είναι *έτοιμο στο τέλος* της φάσης MEM ή και WB (ακόμα χειρότερα)

Λύση: αναπόφευκτες καθυστερήσεις (stalls) στο pipeline

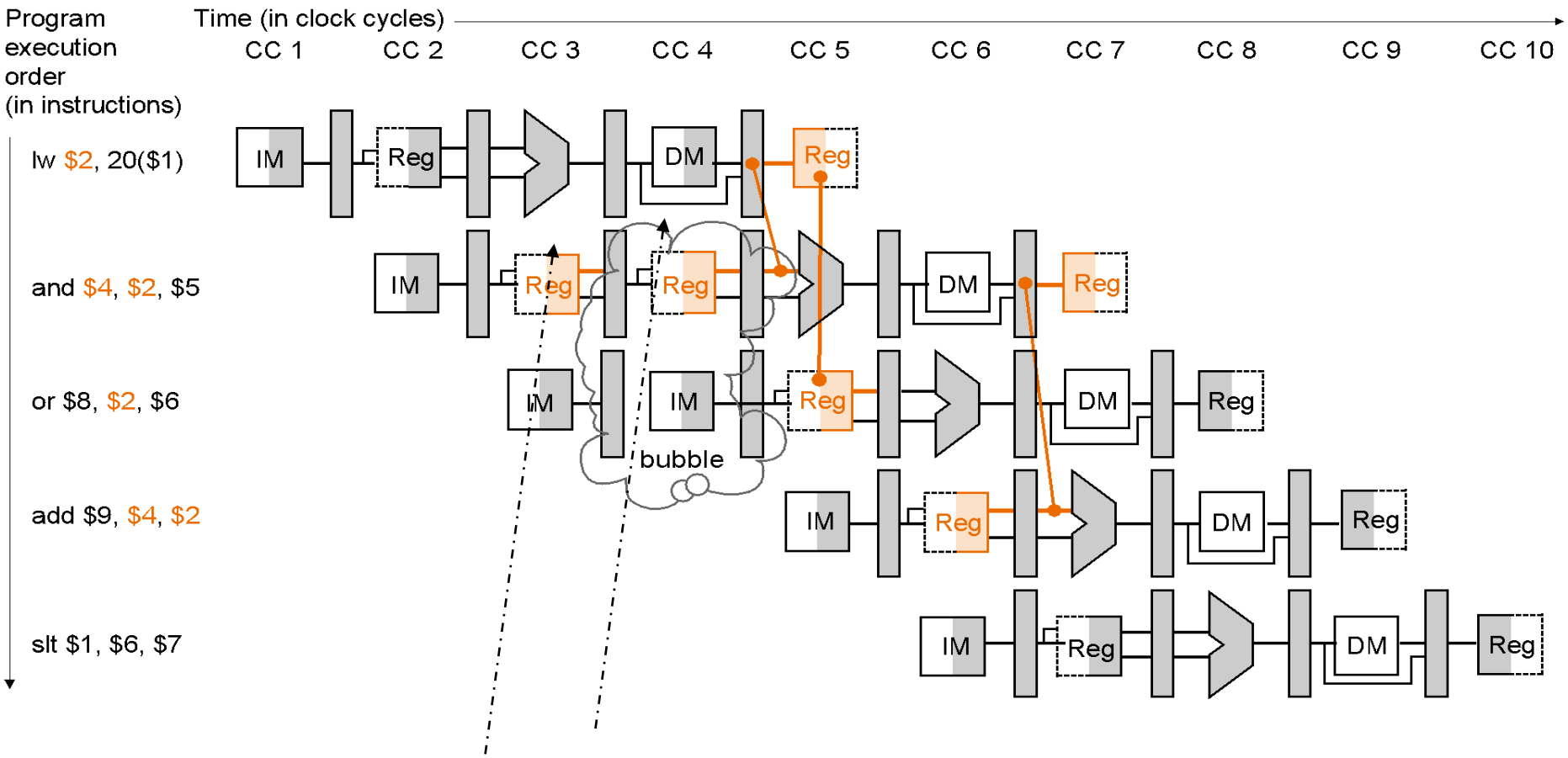

Επαναλαμβάνουμε τις ίδιες φάσεις: ID για την and και IF για την or.

Πως ανιχνεύουμε τις αναπόφευκτες καθυστερήσεις:

Hazard detection unit

Λειτουργεί στη φάση ID ώστε να βάλει καθυστέρηση μεταξύ του load και της χρησιμοποίησης των αποτελεσμάτων του.

```
If (ID/EX.MemRead and
((ID/EX.RegisterRt = IF/ID RegisterRs) or
(ID/EX.RegisterRt = IF/ID.RegisterRt)))
Stall the pipeline
```

Τι σημαίνει stall: Εμποδίζουμε το PC και τον IF/ID να αλλάξουν-άρα διαβάζεται σε δύο διαδοχικούς κύκλους η ίδια εντολή και αποκωδικοποιείται η ίδια επόμενή της δύο φορές συνεχόμενα

Final Pipeline:

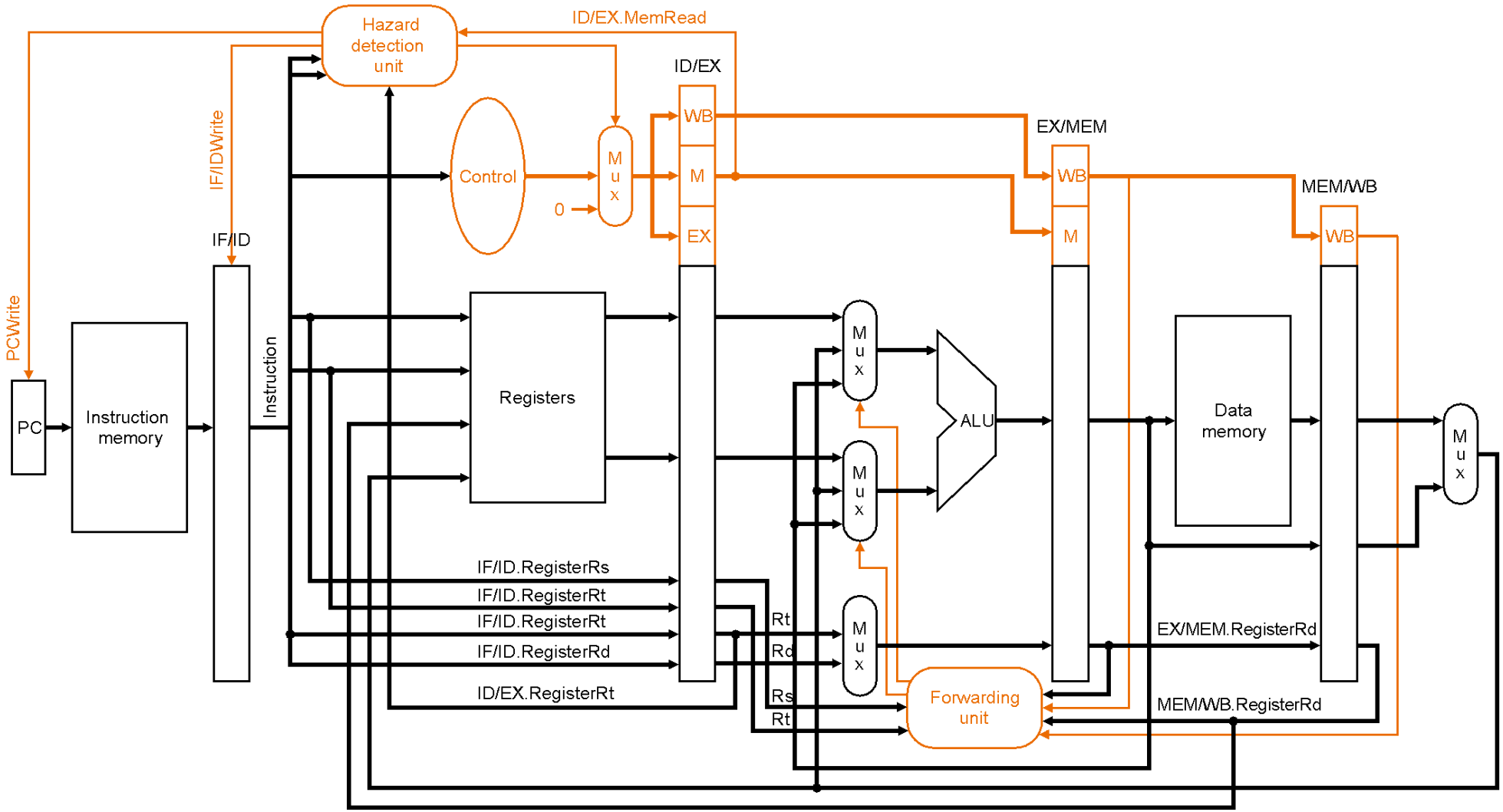

Άσκηση Pipeline

Δεδομένα

Έχουμε ένα loop...

```
Rep:
  lw $2,100($3)
  sub $2,$2,$5
  sw $2,100($3)
  sub $3,$3,$6
  sub $1,$1,$7
  bne $1,$0, Rep
Exit:
```

Άσκηση Pipeline

Δεδομένα

Έχουμε ένα loop...

```
Rep:
  lw $2,100($3)
  sub $2,$2,$5
  sw $2,100($3)
  sub $3,$3,$6
  sub $1,$1,$7
  bne $1,$0, Rep
Exit:
```

και αυτή την αρχική κατάσταση στους καταχωρητές

```
$1: 500
$7: 5
```

- Δεν υπάρχει cache miss
- Cache hit σε 1cc
- branches γίνονται resolve στο MEM stage

Ζητούμενο

Για το 1ο LOOP (μέχρι και το lw του 2ου LOOP)

Να δείξετε τα **διάφορα στάδια του pipeline** (Διάγραμμα χρονισμού) που περνάνε οι εντολές.
Υποδείξτε και **εξηγείστε** τα **πιθανά hazards** που μπορούν να προκύψουν κατά την εκτέλεση, καθώς και τον τρόπο που αντιμετωπίζονται.

Κύκλος	1	2	3	4	5	6	7
Εντολή 1	IF	ID	EX	MEM	WB		
Εντολή 2		IF	ID	EX	MEM	WB	
Εντολή 3			…	…	…	…	…
…							

Ζητούμενο (2)

Πόσοι κύκλοι απαιτούνται συνολικά για να ολοκληρωθεί ο βρόχος (για όλες τις επαναλήψεις του, όχι μόνο για την 1η);

```
Rep:
  lw $2,100($3)
  sub $2,$2,$5
  sw $2,100($3)
  sub $3,$3,$6
  sub $1,$1,$7
  bne $1,$0, Rep
Exit:
```

Κύκλος	1	2	3	4	5	6	7
Εντολή 1	IF	ID	EX	MEM	WB		
Εντολή 2		IF	ID	EX	MEM	WB	
Εντολή 3			…	…	…	…	…
…							

Απάντηση

```
Rep:                          $1: 500
  lw $2,100($3)               $7: 5
  sub $2,$2,$5                Δεν υπάρχει cache miss
  sw $2,100($3)               cache hit σε 1cc
  sub $3,$3,$6
  sub $1,$1,$7  ──────►   $1 = 500, 495, 490, 485, ...
  bne $1,$0, Rep
Exit:
```

Ο βρόχος θα εκτελεστεί για 500 / 5 = 100 επαναλήψεις.

Το διάγραμμα χρονισμού του pipeline για τη χρονική διάρκεια που ζητείται είναι το ακόλουθο:

Κύκλος	1	2	3	4	5	6	7	8	9	10	11	12	13
`lw $2,100($3)`	IF	ID	EX	MEM	WB								
`sub $2,$2,$5`		IF	ID			EX	MEM	WB					
`sw $2,100($3)`			IF			ID			EX	MEM	WB		
`sub $3,$3,$6`						IF			ID	EX	MEM	WB	
`sub $1,$1,$7`									IF	ID	EX	MEM	WB
`bne $1,$0, Rep`										IF	ID		
`lw $2,100($3)`													

Κύκλος	14	15	16	17	18	19	20
`lw $2,100($3)`							
`sub $2,$2,$5`							
`sw $2,100($3)`							
`sub $3,$3,$6`							
`sub $1,$1,$7`							
`bne $1,$0, Rep`	EX	MEM	WB				
`lw $2,100($3)`			IF	ID	EX	MEM	WB

Ή πιο συμπιεσμένο για να χωράει σε μια σελίδα ☺

CC	1	2	3	4	5	6	7	8	9	10	11	12	13	14	15	16	17	18	19	20
lw	IF	ID	EX	M	WB															
sub		IF	ID			EX	M	WB												
sw			IF			ID			EX	M	WB									
sub						IF			ID	EX	M	WB								
sub									IF	ID	EX	M	WB							
bne										IF	ID			EX	M	WB				
lw																IF	ID	EX	M	WB

Hazards

CC	1	2	3	4	5	6	7	8	9	10	11	12	13	14	15	16	17	18	19	20
lw	IF	ID	EX	M	WB															
sub		IF	ID			EX	M	WB												
sw			IF			ID			EX	M	WB									
sub						IF			ID	EX	M	WB								
sub									IF	ID	EX	M	WB							
bne										IF	ID			EX	M	WB				
lw																IF	ID	EX	M	WB

```
Rep:
   lw $2,100($3)
   sub $2,$2,$5
   sw $2,100($3)
   sub $3,$3,$6
   sub $1,$1,$7
   bne $1,$0, Rep
Exit:
```

Stalls στους κύκλους 4,5:

Ο καταχωρητής **$2** για την εντολή **sub $2,$2,$5** (η ανάγνωση του οποίου γίνεται στο στάδιο ID) γίνεται διαθέσιμος στο τέλος του κύκλου 5 (στάδιο WB) από την εντολή **lw**.

Hazards

CC	1	2	3	4	5	6	7	8	9	10	11	12	13	14	15	16	17	18	19	20
lw	IF	ID	EX	M	WB															
sub		IF	ID			EX	M	WB												
sw			IF			ID			EX	M	WB									
sub						IF			ID	EX	M	WB								
sub									IF	ID	EX	M	WB							
bne										IF	ID			EX	M	WB				
lw																IF	ID	EX	M	WB

```
Rep:
   lw $2,100($3)
   sub $2,$2,$5
   sw $2,100($3)
   sub $3,$3,$6
   sub $1,$1,$7
   bne $1,$0, Rep
Exit:
```

Stalls στους κύκλους 7,8:

Ο $2 για την εντολή sw $2,100($3) γίνεται διαθέσιμος στο τέλος του κύκλου 8.

Hazards

CC	1	2	3	4	5	6	7	8	9	10	11	12	13	14	15	16	17	18	19	20
lw	IF	ID	EX	M	WB															
sub		IF	ID			EX	M	WB												
sw			IF			ID			EX	M	WB									
sub						IF			ID	EX	M	WB								
sub									IF	ID	EX	M	WB							
bne										IF	ID			EX	M	WB				
lw																IF	ID	EX	M	WB

```
Rep:
   lw $2,100($3)
   sub $2,$2,$5
   sw $2,100($3)
   sub $3,$3,$6
   sub $1,$1,$7
   bne $1,$0, Rep
Exit:
```

Stalls στους κύκλους 12,13:

Ο $1 για την εντολή bne $1,$0,Rep γίνεται διαθέσιμος στο τέλος του κύκλου 13.

Hazards

CC	1	2	3	4	5	6	7	8	9	10	11	12	13	14	15	16	17	18	19	20
lw	IF	ID	EX	M	WB															
sub		IF	ID			EX	M	WB												
sw			IF			ID			EX	M	WB									
sub						IF			ID	EX	M	WB								
sub									IF	ID	EX	M	WB							
bne										IF	ID			EX	M	WB				
lw																IF	ID	EX	M	WB

Το δεύτερο στιγμιότυπο της εντολής lw $2,100($3)
αρχίζει να εκτελείται από τον κύκλο 16,
διότι η απόφαση για την διακλάδωση ελήφθη στον κύκλο 15.

Υπολογισμός χρόνου

CC	1	2	3	4	5	6	7	8	9	10	11	12	13	14	15	16	17	18	19	20
lw	IF	ID	EX	M	WB															
sub		IF	ID			EX	M	WB												
sw			IF			ID			EX	M	WB									
sub						IF			ID	EX	M	WB								
sub									IF	ID	EX	M	WB							
bne										IF	ID			EX	M	WB				
lw																IF	ID	EX	M	WB

15 κύκλοι ρολογιού

Για τα πρώτα 99 loops έχουμε 99 × 15cc= 1485cc.
Για την 100η επανάληψη έχουμε 16cc.

Συνολικά απαιτούνται 1485cc + 16cc = **1501cc** για την εκτέλεση του βρόχου.

Pipeline 2

Για την ίδια ακολουθία εντολών, δείξτε και εξηγείστε τον χρονισμό του pipeline, θεωρώντας τώρα ότι **υπάρχει σχήμα προώθησης**. Θεωρείστε ότι οι αποφάσεις για τις διακλαδώσεις λαμβάνονται στο στάδιο MEM.

Πόσοι κύκλοι απαιτούνται συνολικά για να ολοκληρωθεί ο βρόχος;

```
Rep:
  lw $2,100($3)
  sub $2,$2,$5
  sw $2,100($3)
  sub $3,$3,$6
  sub $1,$1,$7
  bne $1,$0, Rep
Exit:
```

Με / Χωρίς προώθηση

CC	1	2	3	4	5	6	7	8	9	10	11	12	13	14	15	16	17	18	19	20
lw	IF	ID	EX	M	WB															
sub		IF	ID			EX	M	WB												
sw			IF			ID			EX	M	WB									
sub						IF			ID	EX	M	WB								
sub									IF	ID	EX	M	WB							
bne										IF	ID			EX	M	WB				
lw																IF	ID	EX	M	WB

CC	1	2	3	4	5	6	7	8	9	10	11	12	13	14	15	16	17	18	19	20
lw	IF	ID	EX	M	WB															
sub		IF	ID		EX	M	WB													
sw			IF		ID	EX	M	WB												
sub					IF	ID	EX	M	WB											
sub						IF	ID	EX	M	WB										
bne							IF	ID	EX	M	WB									
lw											IF	ID	EX	M	WB					

Hazards

```
Rep:
  lw $2,100($3)
  sub $2,$2,$5
  sw $2,100($3)
  sub $3,$3,$6
  sub $1,$1,$7
  bne $1,$0,Rep
Exit:
```

Στον κύκλο 4 υπάρχει stall. **Γιατί**;

CC	1	2	3	4	5	6	7	8	9	10	11	12	13	14	15
lw	IF	ID	EX	MEM	WB										
sub		IF	ID		EX	MEM	WB								
sw			IF		ID	EX	MEM	WB							
sub					IF	ID	EX	MEM	WB						
sub						IF	ID	EX	MEM	WB					
bne							IF	ID	EX	MEM	WB				
lw											IF	ID	EX	MEM	WB

Hazards

```
Rep:
  lw $2,100($3)
  sub $2,$2,$5
  sw $2,100($3)
  sub $3,$3,$6
  sub $1,$1,$7
  bne $1,$0,Rep
Exit:
```

Η τιμή της θέσης μνήμης 100($3), που θα αποθηκευτεί στον $2, δεν μπορεί να είναι διαθέσιμη πριν το στάδιο MEM.

Όταν όμως θα γίνει διαθέσιμη στο τέλος του κύκλου αυτού θα προωθηθεί στις εισόδους της ALU, ώστε να εκτελεστεί η εντολή sub $2,$2,$5 χωρίς να περιμένουμε να γραφτεί η τιμή στον $2.

Αποφεύγεται το stall που είχαμε στην προηγούμενη περίπτωση στην κύκλο 5 ☺

CC	1	2	3	4	5	6	7	8	9	10	11	12	13	14	15
lw	IF	ID	EX	MEM	WB										
sub		IF	ID		EX	MEM	WB								
sw			IF		ID	EX	MEM	WB							
sub					IF	ID	EX	MEM	WB						
sub						IF	ID	EX	MEM	WB					
bne							IF	ID	EX	MEM	WB				
lw											IF	ID	EX	MEM	WB

Το ίδιο ισχύει και για τα stalls που είχαμε στους κύκλους 7, 8

CC	1	2	3	4	5	6	7	8	9	10	11	12	13	14	15	16	17	18	19	20
lw	IF	ID	EX	M	WB															
sub		IF	ID			EX	M	WB												
sw			IF			ID			EX	M	WB									
sub						IF			ID	EX	M	WB								
sub									IF	ID	EX	M	WB							
bne										IF	ID			EX	M	WB				
lw																IF	ID	EX	M	WB

CC	1	2	3	4	5	6	7	8	9	10	11	12	13	14	15	16	17	18	19	20
lw	IF	ID	EX	M	WB															
sub		IF	ID		EX	M	WB													
sw			IF		ID	EX	M	WB												
sub					IF	ID	EX	M	WB											
sub						IF	ID	EX	M	WB										
bne							IF	ID	EX	M	WB									
lw											IF	ID	EX	M	WB					

Το ίδιο ισχύει και για τα stalls που είχαμε στους κύκλους 12, 13.

CC	1	2	3	4	5	6	7	8	9	10	11	12	13	14	15	16	17	18	19	20
lw	IF	ID	EX	M	WB															
sub		IF	ID			EX	M	WB												
sw			IF			ID			EX	M	WB									
sub						IF			ID	EX	M	WB								
sub									IF	ID	EX	M	WB							
bne										IF	ID			EX	M	WB				
lw																IF	ID	EX	M	WB

CC	1	2	3	4	5	6	7	8	9	10	11	12	13	14	15	16	17	18	19	20
lw	IF	ID	EX	M	WB															
sub		IF	ID		EX	M	WB													
sw			IF		ID	EX	M	WB												
sub					IF	ID	EX	M	WB											
sub						IF	ID	EX	M	WB										
bne							IF	ID	EX	M	WB									
lw											IF	ID	EX	M	WB					

Υπολογισμός χρόνου

CC	1	2	3	4	5	6	7	8	9	10	11	12	13	14	15	16	17	18	19	20
lw	IF	ID	EX	M	WB															
sub		IF	ID		EX	M	WB													
sw			IF		ID	EX	M	WB												
sub					IF	ID	EX	M	WB											
sub						IF	ID	EX	M	WB										
bne							IF	ID	EX	M	WB									
lw											IF	ID	EX	M	WB					

10 κύκλοι ρολογιού

Για τα πρώτα 99 loops έχουμε 99 × 10cc = 990cc.
Για την 100η επανάληψη έχουμε 11cc.

Συνολικά απαιτούνται 990cc + 11cc = **1001cc** για την εκτέλεση του βρόχου.

Χωρίς την προώθηση χρειαστήκαμε **1501cc.**